Reg. No. : .....

Name : .....

**SY-34**

# SECOND YEAR HIGHER SECONDARY EXAMINATION, MARCH 2020

Part – III

## HISTORY

Maximum : 80 Scores

**(Map Accompanied)**

Time : 2½ Hours

Cool-off time : 15 Minutes

***General Instructions to Candidates :***

- There is a 'Cool-off time' of 15 minutes in addition to the writing time.
- Use the 'Cool-off time' to get familiar with questions and to plan your answers.
- Read questions carefully before answering.
- Read the instructions carefully.
- Calculations, figures and graphs should be shown in the answer sheet itself.
- Malayalam version of the questions is also provided.

***വിദ്യാർത്ഥികൾക്കുള്ള പൊതുനിർദ്ദേശങ്ങൾ :***

- നിർദ്ദിഷ്ട സമയത്തിന് പുറമെ 15 മിനിറ്റ് 'കൂൾ ഓഫ് ടൈം' ഉണ്ടായിരിക്കും.
- 'കൂൾ ഓഫ് ടൈം' ചോദ്യങ്ങൾ പരിചയപ്പെടാനും ഉത്തരങ്ങൾ ആസൂത്രണം ചെയ്യാനും ഉപയോഗിക്കുക.
- ഉത്തരങ്ങൾ എഴുതുന്നതിന് മുമ്പ് ചോദ്യങ്ങൾ ശ്രദ്ധാപൂർവ്വം വായിക്കണം.
- നിർദ്ദേശങ്ങൾ മുഴുവനും ശ്രദ്ധാപൂർവ്വം വായിക്കണം.
- കണക്ക് കൂട്ടലുകൾ, ചിത്രങ്ങൾ, ഗ്രാഫുകൾ, എന്നിവ ഉത്തരപേപ്പറിൽ തന്നെ ഉണ്ടായിരിക്കണം.
- ചോദ്യങ്ങൾ മലയാളത്തിലും നല്കിയിട്ടുണ്ട്.

1. Match column 'A' with appropriate items from column 'B' : **(4 × 1 = 4)**

| | A | B |
|---|---|---|
| (a) | Mirabai | Shabad |
| (b) | Baba Guru Nanak | Gharib Nawaz |
| (c) | Basavanna | Bhajans |
| (d) | Khwaja Muinuddin | Lingayats |

2. Choose the correct answer from the alternatives given below : **(4 × 1 = 4)**

(i) Identify the birth place of Buddha.

(a) Bodh Gaya (b) Lumbini

(c) Sarnath (d) Kusinagara

(ii) Plato was a native of :

(a) China (b) Iran

(c) India (d) Greece

(iii) Term 'Suvarnakara' means :

(a) Merchants (b) Forest dwellers

(c) Goldsmiths (d) Peasants

(iv) Who among the following was a Chinese Buddhist monk ?

(a) Fa xian (b) Zarathustra

(c) Megasthanes (d) Aristotle

3. Find the relation between the two parts of item (a) and fill in the blanks of item (b) accordingly : **(4 × 1 = 4)**

(i) (a) Hoe : Paharias

(b) Plough : _____

(ii) (a) Arrah : Kunwar Singh

(b) Kanpur : _____

(iii) (a) Bahadur Shah : Delhi

(b) Shah mal : _____

(iv) (a) Dikus : Moneylenders

(b) Jotedars : _____

1. 'എ' കോളത്തിന് അനുയോജ്യമായവ 'ബി' കോളത്തിൽ നിന്നും കണ്ടെത്തി എഴുതുക : **(4 × 1 = 4)**

| | എ | ബി |
|---|---|---|
| (a) | മീരാബായി | ഷബാദ് |
| (b) | ബാബ ഗുരു നാനാക്ക് | ഗരീബ് നവാസ് |
| (c) | ബസവണ്ണ | ഭജനുകൾ |
| (d) | ഖ്വാജ മൊയ്നുദ്ദീൻ | ലിംഗായത്തുകൾ |

2. ചുവടെ തന്നിരിക്കുന്നവയിൽ നിന്നും ശരിയായ ഉത്തരം തിരഞ്ഞെടുത്തെഴുതുക : **(4 × 1 = 4)**

(i) ബുദ്ധന്റെ ജൻമ സ്ഥലം കണ്ടെത്തുക :

(a) ബോധഗയ (b) ലുംബിനി

(c) സാരനാഥ് (d) കുശിനഗരം

(ii) പ്ലേറ്റോയുടെ സ്വദേശം

(a) ചൈന (b) ഇറാൻ

(c) ഇന്ത്യ (d) ഗ്രീസ്

(iii) 'സുവർണകര' എന്ന പദം അർഥമാക്കുന്നത് ?

(a) കച്ചവടക്കാർ (b) വനവാസികൾ

(c) സ്വർണ്ണപ്പണിക്കാർ (d) കർഷകർ

(iv) തന്നിരിക്കുന്നവരിൽ ബുദ്ധമത സന്യാസി ആര് ?

(a) ഫഹിയാൻ (b) സരതുഷ്ട്ര

(c) മെഗസ്തനിസ് (d) അരിസ്റ്റോട്ടിൽ

3. (a) വിഭാഗത്തിലെ രണ്ട് ഭാഗങ്ങൾ തമ്മിലുള്ള ബന്ധം മനസ്സിലാക്കി അതുപോലെ (b) വിഭാഗം പൂരിപ്പിക്കുക : **(4 × 1 = 4)**

| | | | | |
|---|---|---|---|---|
| (i) | (a) | കൈക്കോട്ട് | : | പഹാരിയകൾ |
| | (b) | കലപ്പ | : | _____ |
| (ii) | (a) | ആറ | : | കൻവർസിംഗ് |
| | (b) | കാൺപൂർ | : | _____ |
| (iii) | (a) | ബഹദൂർ ഷാ | : | ഡൽഹി |
| | (b) | ഷാമാൾ | : | _____ |
| (iv) | (a) | ദിക്കുമാർ | : | ഹുണ്ടികക്കാർ |
| | (b) | ജോട്ടേദാർന്മാർ | : | _____ |

4. Arrange the following in chronological order : **(4 × 1 = 4)**

- Formation of the Kerala State
- Guruvayur Satyagraha
- Punnapra – Vayalar outbreak
- Temple Entry Proclamation

5. Identify the following places and mark them on the outline map of ancient India provided. **(4 × 1 = 4)**

- The capital of the Mauryas
- The early capital of Magadha
- Any two provincial centres of the Mauryas.

**Answer all the questions from 6 to 12. Each carries 2 scores.** **(7 × 2 = 14)**

6. Write a short note on Prayaga Prashasti.

7. Identify any two features of Mahayana Buddhism.

8. Distinguish between exogamy and endogamy.

9. How did Francois Bernier compare 'East and West' ?

10. Elucidate the difference between Khud-Kashta and Pahi-Kashta.

11. Point out the difference between Zat and Sawar.

12. Write any two features of Mahanavami dibba.

**Answer all the questions from 13 to 15. Each carries 3 scores.** **(3 × 3 = 9)**

13. What is ryotwari system ? Mention its features.

14. Who were the Amara-nayakas ? Elucidate their duties.

15. Illustrate the merits and demerits of oral history.

4. ചുവടെ തന്നിരിക്കുന്നവയെ കാലഗണന ക്രമത്തിൽ എഴുതുക : **(4 × 1 = 4)**

- കേരള സംസ്ഥാനത്തിന്റെ രൂപീകരണം
- ഗുരുവായൂർ സത്യഗ്രഹം
- പുന്നപ്ര-വയലാർ സമരം
- ക്ഷേത്രപ്രവേശന വിളംബരം

5. ചുവടെ നൽകിയിരിക്കുന്ന സ്ഥലങ്ങൾ കണ്ടെത്തി തന്നിരിക്കുന്ന പ്രാചീന ഇന്ത്യയുടെ രൂപരേഖയിൽ അടയാളപ്പെടുത്തുക : **(4 × 1 = 4)**

- മൗര്യന്മാരുടെ തലസ്ഥാനം
- മഗധയുടെ ആദ്യതലസ്ഥാനം
- മൗര്യന്മാരുടെ ഏതെങ്കിലും രണ്ട് പ്രവിശ്യാ കേന്ദ്രങ്ങൾ

**6 മുതൽ 12 വരെയുള്ള എല്ലാ ചോദ്യങ്ങൾക്കും ഉത്തരമെഴുതുക. 2 സ്കോർ വിതം.**

**(7 × 2 = 14)**

6. പ്രയാഗ പ്രശസ്തിയെ കുറിച്ച് ഒരു ലഘു കുറിപ്പ് എഴുതുക.

7. മഹായാന ബുദ്ധമതത്തിന്റെ ഏതെങ്കിലും രണ്ട് സവിശേഷതകൾ കണ്ടെത്തുക.

8. എക്സോഗമിയും എൻഡോഗമിയും തമ്മിലുള്ള വ്യത്യാസം എഴുതുക.

9. ഫ്രോങ്കോയിസ് ബർണിയർ 'കിഴക്കിനെയും പടിഞ്ഞാറിനെയും' താരതമ്യം ചെയ്തത് എങ്ങനെ ?

10. ഖുദ്-കഷ്തയും പാഹി-കഷ്തയും തമ്മിലുള്ള വ്യത്യാസം വ്യക്തമാക്കുക.

11. സാത്തും സാവറും തമ്മിലുള്ള വ്യത്യാസം ചൂണ്ടിക്കാണിക്കുക.

12. മഹാനവമി ദിബ്ബയുടെ ഏതെങ്കിലും രണ്ട് സവിശേഷതകൾ എഴുതുക.

**13 മുതൽ 15 വരെയുള്ള എല്ലാ ചോദ്യങ്ങൾക്കും ഉത്തരമെഴുതുക. 3 സ്കോർ വിതം.**

**(3 × 3 = 9)**

13. റയട്ട്‌വാരി സമ്പ്രദായം എന്നാൽ എന്ത് ? അതിന്റെ സവിശേഷതകൾ സൂചിപ്പിക്കുക.

14. അമരനായകന്മാർ ആരായിരുന്നു ? അവരുടെ ചുമതലകൾ വ്യക്തമാക്കുക.

15. വാമൊഴി ചരിത്രത്തിന്റെ ഗുണങ്ങളും ദോഷങ്ങളും വിശദമാക്കുക.

**Answer any 4 questions from 16 to 20. Each carries 4 scores.** **(4 × 4 = 16)**

16. How did Ibn Battuta describe the Indian cities ?

17. Examine the role of rumours and prophecies in the revolt of 1857.

18. Discuss the structure and functions of the Village Panchayat during the Mughal period.

19. Explain the Tinais mentioned in the Sangam poems.

20. Point out the ideal occupations of the four varnas of ancient India.

**Answer any 1 question from 21 to 22. Each carries 5 scores.** **(1 × 5 = 5)**

21. Who wrote the Akbar Nama ? Write a short note on it.

22. Prepare a short note on images related to the revolt of 1857.

**Answer any 2 questions from 23 to 26. Each carries 8 scores.** **(2 × 8 = 16)**

23. Explain the role of Gandhiji in India's freedom struggle.
    Areas to be considered :
    - Early Struggles
    - Non-Cooperation Movement
    - Salt Satyagraha

24. Why Mohenjodaro is considered as a planned urban centre ? Explain.

25. Discuss the capital cities and courts of the Mughal period.

26. Al Biruni's account is a major source for understanding medieval Indian history. Explain.
    Hints :
    - Early life
    - Kitab-ul-Hind
    - Description of the Caste system

**16 മുതൽ 20 വരെയുള്ള ചോദ്യങ്ങളിൽ ഏതെങ്കിലും 4 എണ്ണത്തിന് ഉത്തരമെഴുതുക. 4 സ്കോർ വിതം.** **(4 × 4 = 16)**

16. ഇബ്ൻ ബത്തുത്ത ഇന്ത്യൻ നഗരങ്ങളെ വിവരിച്ചത് എങ്ങനെ ?

17. 1857-ലെ കലാപത്തിൽ അഭ്യൂഹങ്ങളും പ്രവചനങ്ങളും വഹിച്ച പങ്ക് പരിശോധിക്കുക.

18. മുഗൾ കാലഘട്ടത്തിലെ വില്ലേജ് പഞ്ചായത്തുകളുടെ ഘടനയും പ്രവർത്തനങ്ങളും ചർച്ചചെയ്യുക.

19. സംഘം പാട്ടുകളിൽ പരാമർശിക്കുന്ന തിണൈകളെ കുറിച്ച് വിശദമാക്കുക.

20. പുരാതന ഇന്ത്യയിലെ നാലുവർണ്ണങ്ങളുടെ മാതൃകാപരമായ തൊഴിലുകൾ ചുണ്ടികാണിക്കുക.

**21, 22 ചോദ്യങ്ങളിൽ ഏതെങ്കിലും 1 എണ്ണത്തിന് ഉത്തരമെഴുതുക. 5 സ്കോർ.**

**(1 × 5 = 5)**

21. അക്ബർ നാമ രചിച്ചത് ആര് ? അതിനെ കുറിച്ച് ഒരു ലഘു കുറിപ്പ് എഴുതുക.

22. 1857-ലെ കലാപവുമായി ബന്ധപ്പെട്ട ചിത്രങ്ങളെ കുറിച്ച് ഒരു ലഘു കുറിപ്പ് തയ്യാറാക്കുക.

**23 മുതൽ 26 വരെയുള്ള ചോദ്യങ്ങളിൽ ഏതെങ്കിലും 2 എണ്ണത്തിന് ഉത്തരമെഴുതുക. 8 സ്കോർ വിതം.** **(2 × 8 = 16)**

23. ഇന്ത്യയുടെ സ്വാതന്ത്ര്യസമര പോരാട്ടത്തിൽ ഗാന്ധിജി വഹിച്ച പങ്ക് വിവരിക്കുക.
പരിഗണിക്കേണ്ടമേഖലകൾ :
- ആദ്യകാലസമരങ്ങൾ
- നിസ്സഹകരണ പ്രസ്ഥാനം
- ഉപ്പുസത്യഗ്രഹം

24. മോഹൻജൊദാരോയെ ഒരു ആസൂത്രിത നഗരകേന്ദ്രമായി കരുതുന്നത് എന്തുകൊണ്ട് ? വിവരിക്കുക.

25. മുഗൾ കാലഘട്ടത്തിലെ തലസ്ഥാന നഗരങ്ങളെയും രാജധാനികളെയും ചർച്ചചെയ്യുക.

26. അൽബറൂനിയുടെ വിവരണങ്ങൾ മധ്യകാല ഇന്ത്യൻ ചരിത്രത്തെ മനസിലാക്കാൻ കഴിയുന്ന ഒരു പ്രധാന സ്രോതസ്സാണ്. വിവരിക്കുക.
**സൂചനകൾ :**
- ആദ്യകാല ജീവിതം
- കിതാബുൽ ഹിന്ദ്
- ജാതി വ്യവസ്ഥയെ കുറിച്ചുള്ള വിവരണം

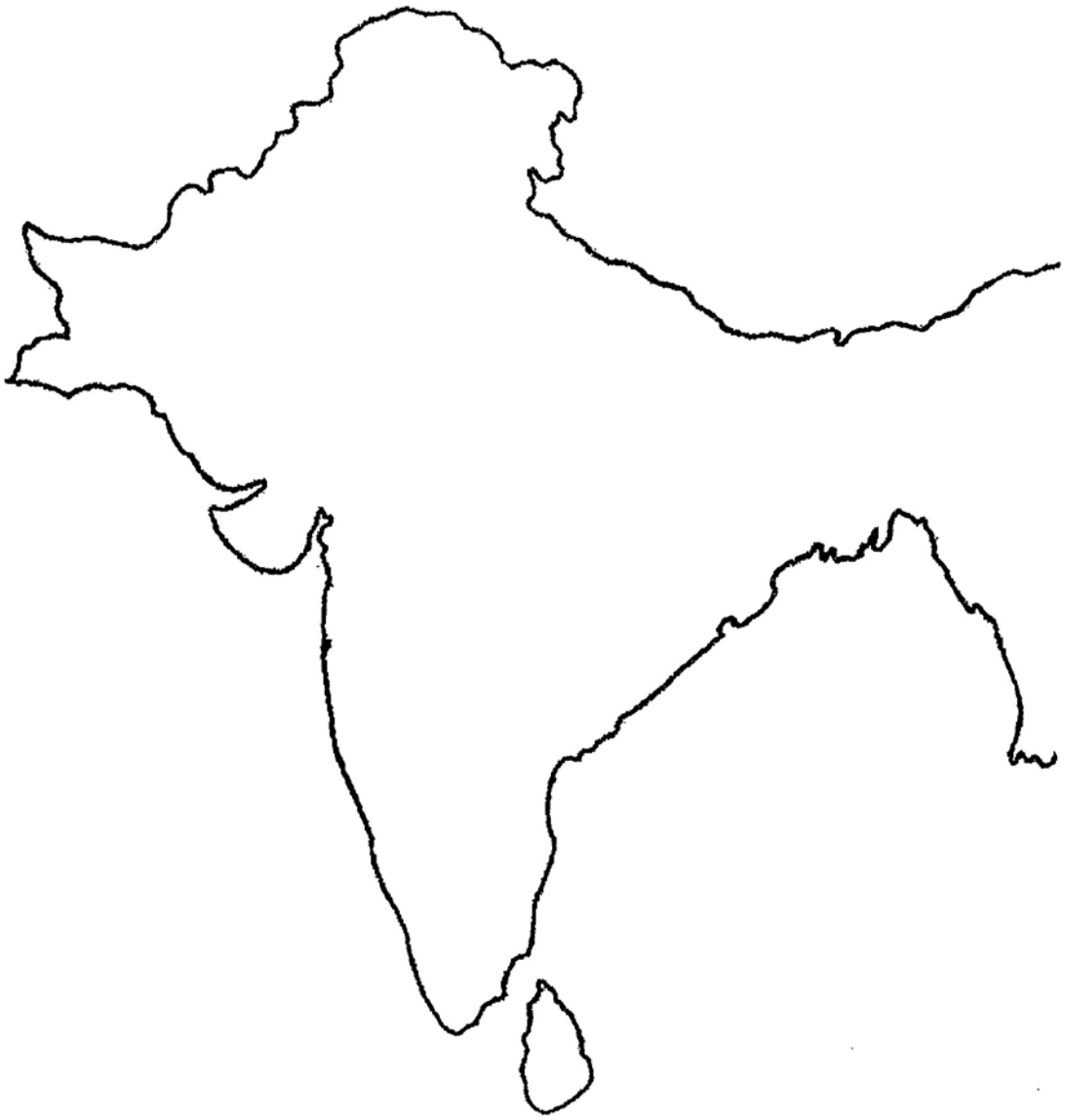

**For Question No. 5**

## Map of Ancient India

Reg. No. : .....

Name : .....

**SY-36**

# SECOND YEAR HIGHER SECONDARY EXAMINATION, MARCH 2020

Part – III

## POLITICAL SCIENCE

Maximum : 80 Scores

Time : 2½ Hours

Cool-off time : 15 Minutes

***General Instructions to Candidates :***

- There is a 'Cool-off time' of 15 minutes in addition to the writing time.
- Use the 'Cool-off time' to get familiar with questions and to plan your answers.
- Read questions carefully before answering.
- Read the instructions carefully.
- Calculations, figures and graphs should be shown in the answer sheet itself.
- Malayalam version of the questions is also provided.

***വിദ്യാർത്ഥികൾക്കുള്ള പൊതുനിർദ്ദേശങ്ങൾ :***

- നിർദ്ദിഷ്ട സമയത്തിന് പുറമെ 15 മിനിറ്റ് 'കൂൾ ഓഫ് ടൈം' ഉണ്ടായിരിക്കും.
- 'കൂൾ ഓഫ് ടൈം' ചോദ്യങ്ങൾ പരിചയപ്പെടാനും ഉത്തരങ്ങൾ ആസൂത്രണം ചെയ്യാനും ഉപയോഗിക്കുക.
- ഉത്തരങ്ങൾ എഴുതുന്നതിന് മുമ്പ് ചോദ്യങ്ങൾ ശ്രദ്ധാപൂർവ്വം വായിക്കണം.
- നിർദ്ദേശങ്ങൾ മുഴുവനും ശ്രദ്ധാപൂർവ്വം വായിക്കണം.
- കണക്ക് കൂട്ടലുകൾ, ചിത്രങ്ങൾ, ഗ്രാഫുകൾ, എന്നിവ ഉത്തരപേപ്പറിൽ തന്നെ ഉണ്ടായിരിക്കണം.
- ചോദ്യങ്ങൾ മലയാളത്തിലും നല്കിയിട്ടുണ്ട്.

**From questions 1 to 12, answer for 16 scores.** **(16)**

1. Who delivered the famous 'Tryst with Destiny' speech ? **(1)**
   (a) Lal Bahadur Shastri
   (b) Dr. B.R. Ambedkar
   (c) Dr. Rajendra Prasad
   (d) Jawaharlal Nehru

2. Who was the first Chief Election Commissioner of India ? **(1)**
   (a) Kalyanasundaram
   (b) Sukumar Sen
   (c) S.P. Sen Verma
   (d) Nagendra Singh

3. Who is known as the 'Milkman' of India ? **(1)**
   (a) Lalu Prasad Yadav
   (b) M.S. Swaminathan
   (c) Varghese Kurian
   (d) J.C. Kumarappa

4. The commission appointed in 1977 by Janatha Party government to inquire into the excesses committed during emergency. **(1)**
   (a) Shah Commission
   (b) Sarkaria Commission
   (c) Mandal Commission
   (d) Kothari Commission

5. The Punjab accord was signed by _____ and _____. **(3)**
   (a) Indira Gandhi and Bhindranwala
   (b) Rajiv Gandhi and Harchand Singh Longowal.
   (c) Rajiv Gandhi and Lal Denga
   (d) Angami Zaper Phizo and Kazi Lhendup Dorgi

**1 മുതൽ 12 വരെ ചോദ്യങ്ങളിൽ നിന്നും 16 സ്കോറിന് ഉത്തരമെഴുതുക.** **(16)**

1. 'വിധിയുമായുള്ള കൂടിക്കാഴ്ച്ച' എന്ന പ്രശസ്തമായ പ്രസംഗം ആരുടേതാണ്? **(1)**
   (a) ലാൽ ബഹാദൂർ ശാസ്ത്രി
   (b) ഡോ. ബി.ആർ. അംബേദ്ക്കർ
   (c) ഡോ. രാജേന്ദ്ര പ്രസാദ്
   (d) ജവഹർലാൽ നെഹ്റു

2. ഇന്ത്യയിലെ ആദ്യത്തെ മുഖ്യതെരെഞ്ഞെടുപ്പ് കമ്മീഷണർ ആരായിരുന്നു? **(1)**
   (a) കല്യാണ സുന്ദരം
   (b) സുകുമാർ സെൻ
   (c) എസ്.പി. സെൻ വെർമ
   (d) നാഗേന്ദ്ര സിംഗ്

3. 'ഇന്ത്യയുടെ പാൽക്കാരൻ' എന്നറിയപ്പെടുന്നത് ആരെയാണ്? **(1)**
   (a) ലാലുപ്രസാദ് യാദവ്
   (b) എം.എസ്. സ്വാമിനാഥൻ
   (c) വർഗ്ഗീസ് കുര്യൻ
   (d) ജെ.സി. കുമരപ്പ

4. അടിയന്തരാവസ്ഥക്കാലത്ത് നടന്ന അതിക്രമങ്ങളെക്കുറിച്ച് അന്വേഷിക്കുവാൻ ജനതാ ഗവൺമെന്റ് 1977-ൽ നിയമിച്ച കമ്മീഷൻ. **(1)**
   (a) ഷാ കമ്മീഷൻ
   (b) സർക്കാരിയ കമ്മീഷൻ
   (c) മണ്ഡൽ കമ്മീഷൻ
   (d) കോത്താരി കമ്മീഷൻ

5. പഞ്ചാബ് കരാർ ഒപ്പ് വച്ചത് _____ ഉം _____ ഉം ചേർന്നാണ് **(3)**
   (a) ഇന്ദിരാ ഗാന്ധിയും ഭിന്ദ്രൻ വാലയും
   (b) രാജിവ് ഗാന്ധിയും ഹർചന്ദ് സിംഗ് ലോംഗോവാളും
   (c) രാജീവ് ഗാന്ധിയും ലാൽ ഡെംഗെയും
   (d) അംഗമി സപു ഫിസോയും ഖാസി ലെൻഡപ് ഡോർജിയും

6. Match the following : **(4)**

| | | | |
|---|---|---|---|
| (a) | Mikhail Gorbachev | (i) | Successor of USSR |
| (b) | Shock Therapy | (ii) | USSR |
| (c) | Russia | (iii) | Perestroika |
| (d) | Warsa Pact | (iv) | Transition Model |

7. Expand the following : **(2)**

- ASEAN
- SAFTA

8. Name the first Secretary General of United Nations Organisation. **(1)**

9. Arrange the following statement in the appropriate columns given below : **(2)**

- Elimination of existing weapons
- Regulates acquisition or development of weapons.

| **Arms control** | **Disarmament** |
|---|---|
| | |

10. Which among the following is not a part of 'Global Commons' ? **(1)**

(a) Antarctica

(b) Outer space

(c) Earth's Atmosphere

(d) Rivers

6. ചേരും പടി ചേർക്കുക **(4)**

| | | | |
|---|---|---|---|
| (a) | മിഖായേൽ ഗോർബച്ചേവ് | (i) | സോവിയറ്റ് യൂണിയന്റെ പിൻഗാമി |
| (b) | ആഘാത ചികിത്സ | (ii) | സോവിയറ്റ് യൂണിയൻ |
| (c) | റഷ്യ | (iii) | പെരിസ്ട്രോയിക്ക |
| (d) | വാഴ്സാ ഉടമ്പടി | (iv) | പരിവർത്തന മാതൃക |

7. വിപുലീകരിച്ചെഴുതുക : **(2)**

- എ.എസ്.ഇ.എ.എൻ
- എസ്.എ.എഫ്.റ്റി.എ.

8. ഐക്യ രാഷ്ട്ര സംഘടനയുടെ ആദ്യത്തെ സെക്രട്ടറി ജനറലിന്റെ പേരെഴുതുക. **(1)**

9. താഴെ കൊടുത്തിട്ടുള്ള പ്രസ്താവനകൾ അനുയോജ്യമായ കോളങ്ങളിൽ ക്രമീകരിക്കുക. **(2)**

- നിലവിലുള്ള ആയുധങ്ങൾ ഒഴിവാക്കുക
- പുതിയ ആയുധങ്ങൾ വികസിപ്പിക്കുന്നതിനും ആർജ്ജിക്കുന്നതിനും നിയന്ത്രണമേർപ്പെടുത്തുക.

| **ആയുധ നിയന്ത്രണം** | **നിരായുധീകരണം** |
|---|---|
| | |

10. താഴെപ്പറഞ്ഞിരിക്കുന്നതിൽ ആഗോള പൊതു വസ്തുവല്ലാത്തത് ഏത്? **(1)**

(a) അന്റാർട്ടിക്ക

(b) ബഹിരാകാശം

(c) ഭൗമാന്തരീക്ഷം

(d) നദികൾ

11. Match the following : **(4)**

| | | | |
|---|---|---|---|
| (a) | India's Nuclear Policy | (i) | Tibetan Spiritual leader |
| (b) | Shimla Agreement | (ii) | No first use |
| (c) | Bandung Conference | (iii) | Indo-Pak relations |
| (d) | Dalai Lama | (iv) | NAM |

12. Name the person, who took leading role in drafting second five year plan of India. **(1)**

**Answer any 4 questions from 13 to 18. Each carries 3 scores.** **(4 × 3 = 12)**

13. What are the new sources of threats to both Human Security and Global Security ? Write any three.

14. The world face several environmental concerns. Identify any three amongst them.

15. Post-Independent India had to face trifold challenges. Identify them.

16. Jawaharlal Nehru had some objectives while framing the foreign policy of India. Prepare a brief note on those objectives.

17. Explain any three reasons which evolved the emergence of the popular movement, 'Narmada Bachao Andolan'.

18. Briefly narrate, 'Cuban Missile Crisis' and name both Soviet and US leaders associated with the crisis.

11. ചേരും പടി ചേർക്കുക **(4)**

| | | | |
|---|---|---|---|
| (a) | ഇന്ത്യൻ ആണവനയം | (i) | ടിബറ്റിലെ ആത്മീയാചാര്യൻ |
| (b) | സിംല കരാർ | (ii) | ആദ്യം ഉപയോഗിക്കില്ല |
| (c) | ബന്ദുങ്ങ് സമ്മേളനം | (iii) | ഇന്ത്യാ-പാക് ബന്ധങ്ങൾ |
| (d) | ദലൈ ലാമ | (iv) | ചേരിചേരാനയം |

12. ഇന്ത്യയുടെ രണ്ടാം പഞ്ചവത്സര പദ്ധതി തയ്യാറാക്കാൻ നേതൃത്വം നല്കിയ വ്യക്തിയുടെ പേരെഴുതുക. **(1)**

**13 മുതൽ 18 വരെ ചോദ്യങ്ങളിൽ ഏതെങ്കിലും 4 എണ്ണത്തിന് ഉത്തരമെഴുതുക. 3 സ്കോർ വീതം.** **(4 × 3 = 12)**

13. മാനവിക സുരക്ഷയ്ക്കും അഗോള സുരക്ഷയ്ക്കും ഭീഷണിയുയർത്തുന്ന ആധുനിക വെല്ലു വിളികളുടെ സ്രോതസ്സുകൾ ഏതെല്ലാം ? മൂന്ന് എണ്ണം എഴുതുക.

14. ലോകം നിരവധി പാരിസ്ഥിതിക വെല്ലു വിളികൾ നേരിടുന്നുണ്ട്. അവയിലേതെങ്കിലും 3 എണ്ണം എഴുതുക.

15. സ്വാതന്ത്ര്യാനന്തര ഇന്ത്യയ്ക്ക് 3 തരം വെല്ലുവിളികളെ തരണം ചെയ്യണമായിരുന്നും അവ ഏതൊക്കെയെന്നു കണ്ടെത്തുക.

16. ജവഹർലാൽ നെഹ്റു ചില പ്രത്യേക ലക്ഷ്യങ്ങളെ ആധാരമാക്കിയാണ് ഇന്ത്യയുടെ വിദേശ നയത്തിനു രൂപം നല്കിയത്. പ്രസ്തുത ലക്ഷ്യങ്ങളെക്കുറിച്ച് ഒരു ലഘു വിവരണം തയാറാക്കുക.

17. 'നർമദാ ബചാവോ അന്ദോളൻ' എന്ന ജനകീയ പ്രസ്ഥാനത്തിന്റെ ആവിർഭാവത്തിലേക്ക് നയിച്ച അടിസ്ഥാനകാരണങ്ങളിൽ ഏതെങ്കിലും 3 എണ്ണം എഴുതുക.

18. 'ക്യൂബൻ മിസൈൽ' പ്രതിസന്ധി ചുരുക്കി വിവരിക്കുക. പ്രതിസന്ധിയുമായി ബന്ധപ്പെട്ട സോവിയറ്റ്. അമേരിക്കൻ നേതാക്കളുടെ പേരെഴുതുക.

**Answer any 4 questions from 19 to 24. Each carries 4 scores.** **(4 × 4 = 16)**

19. Identify any four factors that supported Congress to dominate, post-independent Indian political scenario.

20. Discuss the context of Fourth general elections of India, 1967.

21. The anti-arrack movement, in Andhra Pradesh, drew the attention of the country to some serious issues. Mention any four amongst them.

22. Define Shock Therapy and discuss consequences of it.

23. Examine the role and limitations of SAARC as a forum for facilitating co-operation among the South Asian countries.

24. India's demand for permanent membership in the UN Security Council is a genuine claim. Substantiate the statement by giving reasons.

**Answer any 4 questions from 25 to 30. Each carries 5 scores.** **(4 × 5 = 20)**

25. Explain, Green Revolution. Mention two positive and negative outcomes of it.

26. Discuss the background and causes which led to the declaration of Emergency in India.

27. India witnesses several regional issues. What lessons we drew from regional aspirations in India ?

**19 മുതൽ 24 വരെ ചോദ്യങ്ങളിൽ ഏതെങ്കിലും 4 എണ്ണത്തിന് ഉത്തരമെഴുതുക. 4 സ്കോർ വീതം.** **(4 × 4 = 16)**

19. സ്വതന്ത്ര്യാനന്തര ഇന്ത്യയുടെ രാഷ്ട്രീയ മണ്ഡലത്തിൽ ആധിപത്യം പുലർത്താൻ കോൺഗ്രസിനെ സഹായിച്ച ഘടകങ്ങൾ ഏതൊക്കെയാണെന്ന് കണ്ടെത്തുക.

20. 1967 ലെ 4-ാം ചൊതുതെരഞ്ഞെടുപ്പ് കാലത്ത് ഇന്ത്യയിൽ നില നിന്നിരുന്ന സാഹചര്യങ്ങൾ വിശദീകരിക്കുക.

21. അന്ധ്രാ പ്രദേശിൽ രൂപം കൊണ്ട ചാരായ വിരുദ്ധ പ്രസ്ഥാനം, ഗൗരവതരമായ ചില പ്രശ്നങ്ങളിലേക്ക് രാജ്യത്തിന്റെ ശ്രദ്ധയാകർഷിക്കുകയുണ്ടായി അവയിൻ ഏതെങ്കിലും നാലെണ്ണം എഴുതുക.

22. ഷോക്ക് തെറാപ്പി നിർവ്വചിക്കുക. ഷോക്ക് തെറാപ്പിയുടെ പ്രത്യാഘാതങ്ങൾ ഏതൊക്കെയെന്ന് വിശദീകരിക്കുക.

23. തെക്ക് കിഴക്കൻ രാജ്യങ്ങൾ തമ്മിലുള്ള സഹകരണം പരിപോഷിപ്പിക്കുന്ന സംഘടന എന്ന നിലയിൽ 'സാർക്ക്' വഹിക്കുന്ന പങ്കും, അതിന്റെ പരിമിതികളും പരിശോധിക്കുക.

24. ഐക്യരാഷ്ട്ര സഭയുടെ സുരക്ഷാ സമിതിയിൽ സ്ഥിരാംഗത്വം വേണമെന്നഇന്ത്യയുടെ അവകാശവാദം തികച്ചും ന്യായമാണ്. ഈ പ്രസതാവന മതിയായ കാരണങ്ങൾ സഹിതം സാധൂകരിക്കുക.

**25 മുതൽ 30 വരെ ചോദ്യങ്ങളിൽ ഏതെങ്കിലും 4 എണ്ണത്തിന് ഉത്തരമെഴുതുക. 5 സ്കോർ വീതം.** **(4 × 5 = 20)**

25. 'ഹരിത വിപ്ലവം' എന്താണെന്ന് വിശദീകരിക്കുക. അതിന്റെ ഏതെങ്കിലും രണ്ട് ഗുണഫലങ്ങളും ദോഷഫലങ്ങളും എഴുതുക.

26. ഇന്ത്യയിൽ അടിയന്തരാവസ്ഥ പ്രഖ്യാപിച്ചതിന്റെ പശ്ചാത്തലവും അതിനിടയാക്കിയ പ്രധാന കാരണങ്ങളും വിശദമാക്കുക.

27. നിരവധി പ്രാദേശിക പ്രശ്നങ്ങൾക്ക് ഇന്ത്യ സാക്ഷ്യം വഹിച്ചിട്ടുണ്ട്. പ്രാദേശിക ഉൽക്കർഷങ്ങളിൽ നിന്നും നമ്മളുൾക്കൊണ്ട പാഠങ്ങൾ എന്തൊക്കെയാണ് ?

28. Towards the end of 1980's, five major developments occurred, which brought long lasting impact on Indian politics. Explain those developments.

29. Non-alignment as a strategy evolved in the cold war context. Explain India's policy of NAM and discuss major criticism levied against it.

30. "The European Union has economic, political, diplomatic and military influence in international politics." What makes European Union a highly influential regional organisation ?

**Answer any 2 questions from 31 to 33. Each carries 8 scores.** **(2 × 8 = 16)**

31. Globalisation is a multidimensional concept. Define globalization and explain its political, economic and cultural consequences.

32. Partition of India was painful and difficult task. Discuss the difficulties and consequences of partition.

33. The post cold war period witnessed American dominance in world politics. Discuss the three strategies employed by United State of America to establish and maintain its hegemony in the world.

28. 1980 കളുടെ അവസാനത്തോടെ ഇന്ത്യൻ രാഷ്ട്രീയത്തിൽ ദൂരവ്യാപകങ്ങളായ പ്രത്യാഘാതങ്ങൾ സൃഷ്ടിച്ച അഞ്ച് സംഭവ വികാസങ്ങൾക്ക് രാഷ്ട്രം സാക്ഷ്യം വഹിച്ചു. ആ സംഭവ വികാസങ്ങൾ ഏതൊക്കെയാണെന്നെഴുതുക.

29. ചേരിചേരാ നയം ശീതസമര പശ്ചാത്തലത്തിൽ ഉരുത്തിരിഞ്ഞു വന്ന ഒന്നാണ്. ഇന്ത്യയുടെ ചേരിചേരാനയം വിശദീകരിക്കുകയും അതിനെതിരെ ഉയർന്ന് വന്നിട്ടുള്ള പ്രധാന വിമർശനങ്ങൾ വിശദീകരിക്കുകയും ചെയ്യുക.

30. അന്താരാഷ്ട്ര രംഗത്ത്, സാമ്പത്തികവും രാഷ്ട്രീയപരവും, നയതന്ത്ര പരവും സൈനീകവുമായ ശക്തി ഏറെയുള്ള സംഘടനയാണ് യൂറോപ്യൻ യൂണിയൻ. പ്രാദേശിക മേഖലയിൽ ഏറ്റവും സ്വാധീന ശക്തിയുള്ള സംഘടനയായി യൂറോപ്യൻ യൂണിയൻ അറിയപ്പെടാനുള്ള കാരണങ്ങൾ വിശദമാക്കുക.

**31 മുതൽ 33 വരെ ചോദ്യങ്ങളിൽ ഏതെങ്കിലും 2 എണ്ണത്തിന് ഉത്തരമെഴുതുക. 8 സ്കോർ വീതം.** **(2 × 8 = 16)**

31. ആഗോള വത്ക്കരണം ബഹുതലധാരണകളുള്ള ഒരു ആശയമാണ്. ആഗോള വത്ക്കരണത്തെ നിർവ്വചിക്കുകയും അത് വരുത്തിവച്ച രാഷ്ട്രീയവും സാമ്പത്തികവും സാംസ്കാരികവുമായ പ്രത്യാഘാതങ്ങൾ വിശദമാക്കുകയും ചെയ്യുക.

32. ഇന്ത്യാ വിഭജനം അത്യന്തം വേദനാജനകവും ദുഷ്കരവുമായ ഒരു പ്രക്രിയയായിരുന്നു. വിഭജന പ്രക്രിയയിലെ പ്രധാന ബുദ്ധിമുട്ടുകളും പരിണത ഫലങ്ങളും വിശദീകരിക്കുക.

33. ശീത യുദ്ധാനന്തര ലോക ക്രമം അമേരിക്കൻ ആധിപത്യത്തിന് സാക്ഷ്യം വഹിച്ചു. ലോകാധിപത്യം നേടിയെടുക്കാനും അത് നില നിറുത്താനും അമേരിക്ക അവലംബിക്കുന്ന, മൂന്ന് തന്ത്രങ്ങളെന്തൊക്കെയെന്ന് വിശദീകരിക്കുക.

---

Reg. No. : .....

Name : .....

**SY-43**

# SECOND YEAR HIGHER SECONDARY EXAMINATION, MARCH 2020

Part – III

Time : 2½ Hours

## ISLAMIC HISTORY AND CULTURE

Cool-off time : 15 Minutes

Maximum : 80 Scores

**(Map of Eurasia Accompanied)**

***General Instructions to Candidates :***

- There is a 'Cool-off time' of 15 minutes in addition to the writing time.
- Use the 'Cool-off time' to get familiar with questions and to plan your answers.
- Read questions carefully before answering.
- Read the instructions carefully.
- Malayalam version of the questions is also provided.

***വിദ്യാർത്ഥികൾക്കുള്ള പൊതുനിർദ്ദേശങ്ങൾ :***

- നിർദ്ദിഷ്ട സമയത്തിന് പുറമെ 15 മിനിറ്റ് 'കൂൾ ഓഫ് ടൈം' ഉണ്ടായിരിക്കും.
- 'കൂൾ ഓഫ് ടൈം' ചോദ്യങ്ങൾ പരിചയപ്പെടാനും ഉത്തരങ്ങൾ ആസൂത്രണം ചെയ്യാനും ഉപയോഗിക്കുക.
- ഉത്തരങ്ങൾ എഴുതുന്നതിന് മുമ്പ് ചോദ്യങ്ങൾ ശ്രദ്ധാപൂർവ്വം വായിക്കണം.
- നിർദ്ദേശങ്ങൾ മുഴുവനും ശ്രദ്ധാപൂർവ്വം വായിക്കണം.
- ചോദ്യങ്ങൾ മലയാളത്തിലും നല്കിയിട്ടുണ്ട്.

**Answer any 15 questions from 1 to 16. Each carries 1 score.** **(15 × 1 = 15)**

1. Hujjat-ul-Islam is the title of :
   (a) Al – Razi (b) Al – Farabi
   (c) Al – Gazzali (d) Al – Majusi

2. Salah-ud-Din Ayyubi was in 1138 at :
   (a) Baghdad (b) Tikrit
   (c) Jerusalem (d) Damascus

3. In the time of the conquest of Spain by Tariq-Ibn-Ziyad, Spain was ruled by
   (a) Nicephores (b) Irena
   (c) Julian (d) Roderick

4. The first Congress of CUP (Committee of Union and Progress) was held at :
   (a) Paris (b) London
   (c) Damascus (d) Istanbul

5. Name the Arabi Malayalam journal published by Kerala Muslim Aikya Sangam :
   (a) al-Balagha (b) al-Amin
   (c) al-Irshad (d) Sathya Doothan

Prepare a timeline by using given data :

6. 1964
7. 1869
8. 1526
9. 1492
10. 971
11. 762

– Battle of Panipat
– Construction of al-Azhar Mosque
– Establishment of PLO
– Foundation of the city of Baghdad
– Completion of Suez Canal
– Fall of Granada

**1 മുതൽ 16 വരെ ഏതെങ്കിലും 15 ചോദ്യങ്ങൾക്ക് ഉത്തരം എഴുതുക. 1 സ്കോർ വീതം.** **(15 × 1 = 15)**

1. ഹുജ്ജത്തുൽ ഇസ്ലാം എന്നത് ആരുടെ അപര നാമമാണ് :
   (a) അൽ റാസി (b) അൽ ഫറാബി
   (c) അൽ ഗസ്സാലി (d) അൽ മജൂസി

2. 1138 ൽ സലാഹുദ്ദീൻ അയ്യൂബി ജനിച്ചത് എവിടെ :
   (a) ബാഗ്ദാദ് (b) തിക്രിത്
   (c) ജറുസലം (d) ഡമാസ്കസ്

3. താരിഖ് ഇബുനു സിയാദ് സ്പെയിൻ കീഴടക്കുമ്പോൾ അവിടെ ഭരിച്ചിരുന്നത്
   (a) നൈസിഫോറസ് (b) ഐറിന
   (c) ജൂലിയൻ (d) റോഡറിക്

4. കമ്മറ്റി ഓഫ് യൂണിയൻ ആൻഡ് പ്രോഗ്രസ്സിന്റെ ആദ്യ സമ്മേളനം നടന്നതെവിടെ :
   (a) പാരീസ് (b) ലണ്ടൻ
   (c) ഡമാസ്കസ് (d) ഇസ്റ്റാംബൂൾ

5. കേരള മുസ്ലീം ഐക്യ സംഘം അറബി-മലയാളത്തിൽ ഇറക്കിയ പ്രസിദ്ധീകരണം :
   (a) അൽ-ബലാഗ (b) അൽ-അമീൻ
   (c) അൽ-ഇർഷാദ് (d) സത്യ ദൂതൻ

തന്നിരിക്കുന്ന ദത്തങ്ങൾ ഉപയോഗിച്ച് ടൈംലൈൻ നിർമ്മിക്കുക :

6. 1964
7. 1869
8. 1526
9. 1492
10. 971
11. 762

- പാനിപ്പത്ത് യുദ്ധം
- അൽ അസ്ഹർ പള്ളിയുടെ നിർമ്മാണം
- PLO സ്ഥാപിച്ചു
- ബാഗ്ദാദ് നഗരം നിർമ്മിച്ചു
- സൂയസ് കനാൽ നിർമാണം പൂർത്തിയായി
- ഗ്രാനഡയുടെ പതനം.

Link column A with B and C.

| | A | B | C |
|---|---|---|---|
| 12 | Makti Thangal | Pir | Hati Humayun |
| 13. | Khan Abdul Khafar Khan | Psyches – Picot agreement | Leaders of Islahi Movement |
| 14. | Sufism | Hati-Sharif | Hussain McMohan correspondence |
| 15. | Secret treaties | Vakkom Abdul Khader Moulavi | Pashtoon Assembly |
| 16. | Tanzimat | Khudai Khidmatiyar | Murid |

**Answer any 8 questions from 17 to 26. Each carries 3 scores. (8 × 3 = 24)**

17. Write a note on the services of Barmakids.

18. Compare the activities of Darul Hikma with Baith-ul-Hikma.

19. Cordova was called as 'The Bride of Andalusia'. Give reasons.

20. Muhammad Ali is known as 'The Father of Modern Egypt'. Write your own opinion.

21. Write the merit and demerit of Millet system.

22. Analyse the impact of Napoleonic invasion of Egypt.

23. Analyse the religious policy of Akbar.

24. Prepare a brief note on Aligarh Muslim University.

25. Describe the role of Ali brothers in the freedom movement.

26. Give a brief account of the contributions of Mappilas to Kerala literature.

A കോളം B, C കോളങ്ങളുമായി ബന്ധിപ്പിക്കുക :

| | A | B | C |
|---|---|---|---|
| 12 | മക്തി തങ്ങൾ | പീർ | ഹാതീ ഹുമയൂൺ |
| 13. | ഖാൻ അബ്ദുൽ ഗഫാർ ഖാൻ | സൈക്കസ് പികട്ട് കരാർ | ഇസ്ലാഹീ പ്രസ്ഥാന നേതാക്കൾ |
| 14. | സൂഫിസം | ഹാത്തീ ഷെരീഫ് | ഹുസൈൻ മക്-മോഹൻ കത്തിടപാടുകൾ |
| 15. | രഹസ്യ ഉടമ്പടികൾ | വക്കം അബ്ദുൽ ഖാദർ മൗലവി | പഷ്തൂൺ അസംബ്ലി |
| 16. | തൻസീമത്ത് | ഖുദായ് ഖീദ്മതിയാർ | മുരീദ് |

**17 മുതൽ 26 വരെ ഏതെങ്കിലും 8 ചോദ്യങ്ങൾക്ക് ഉത്തരം എഴുതുക. 3 സ്കോർ വീതം.** **(8 × 3 = 24)**

17. ബർമ്മക്കികളുടെ സേവനങ്ങളെ കുറിച്ച് കുറിപ്പ് തയ്യാറാക്കുക.

18. ദാറുൽ ഹിക്മയുടെ പ്രവർത്തനങ്ങൾ ബൈത്തുൽ ഹിക്മയുടെ പ്രവർത്തനവുമായി താരതമ്യം ചെയ്യുക.

19. കൊർദോവ 'ആന്തലൂസിന്റെ മണവാട്ടി' എന്നറിയപ്പെടുന്നു. കാരണം വ്യക്തമാക്കുക.

20. മുഹമ്മദലി ആധുനിക ഈജിപ്തിന്റെ പിതാവായി അറിയപ്പെടുന്നു. പ്രസ്താവനയെ കുറിച്ച് നിങ്ങളുടെ അഭിപ്രായങ്ങൾ എഴുതുക.

21. മില്ലത്ത് സമ്പ്രദായത്തിന്റെ ഗുണങ്ങളും ദോഷങ്ങളും എഴുതുക.

22. നെപ്പോളിയന്റെ ഈജിപ്ത് ആക്രമണത്തിന്റെ പ്രത്യാഘാതങ്ങൾ വിശകലനം ചെയ്യുക.

23. അക്ബറിന്റെ മത നയങ്ങളെ കുറിച്ച് വിശകലനം ചെയ്യുക.

24. അലീഗഡ് മുസ്ലിം സർവ്വകലാശാലയെ കുറിച്ച് ലഘു കുറിപ്പ് തയ്യാറാക്കുക.

25. സ്വാതന്ത്ര്യ സമരത്തിൽ അലീ സഹോദരൻമാരുടെ പങ്ക് വിവരിക്കുക.

26. കേരളത്തിലെ സാഹിത്യ മേഖലയിൽ മാപ്പിളമാർ നൽകിയ സംഭാവനകളെ കുറിച്ച് ലഘു വിവരണം നൽകുക.

**Answer any 5 questions from 27 to 32. Each carries 5 scores.** **(5 × 5 = 25)**

27. Examine the role of Abdu Rahiman-III in the progress of Education and Culture of Spain.

28. Trace the extend of the territory of Abbasids. Seljuks and Ayyubids in the given map and locate (a) Cairo (b) Damascus and (c) Baghdad.

29. Discuss the emergence and growth of Zionist Movement.

30. Briefly narrate the Arab-Israeli crisis and its nature.

31. Sayyid Alavi Thangal, Fazal Pookoya Thangal and Umar Qazi of Veliyamkod had fought against the British colonial rule from its very beginning. Prove the statement with examples.

32. Examine the causes and consequences of the Malabar rebellion of 1921.

**Answer any 2 questions from 33 to 35. Each carries 8 scores.** **(2 × 8 = 16)**

33. Write the progress of Science, Culture and Culture under Abbasids.

34. Explain the Ottoman conquest of Constantinople and highlight the glory of the reign Sulayman-I.

35. Describe the patronage given by the medieval Indian rulers to art and architecture.

**27 മുതൽ 32 വരെ ഏതെങ്കിലും 5 ചോദ്യങ്ങൾക്ക് ഉത്തരം എഴുതുക. 5 സ്കോർ വീതം.**

**(5 × 5 = 25)**

27. സ്പെയിനിലെ വിദ്യാഭ്യാസ-സാംസ്കാരിക പുരോഗതിക്ക് അബ്ദു റഹിമാൻ-IIIാം മന്റെ പങ്ക് പരിശോധിക്കുക.

28.

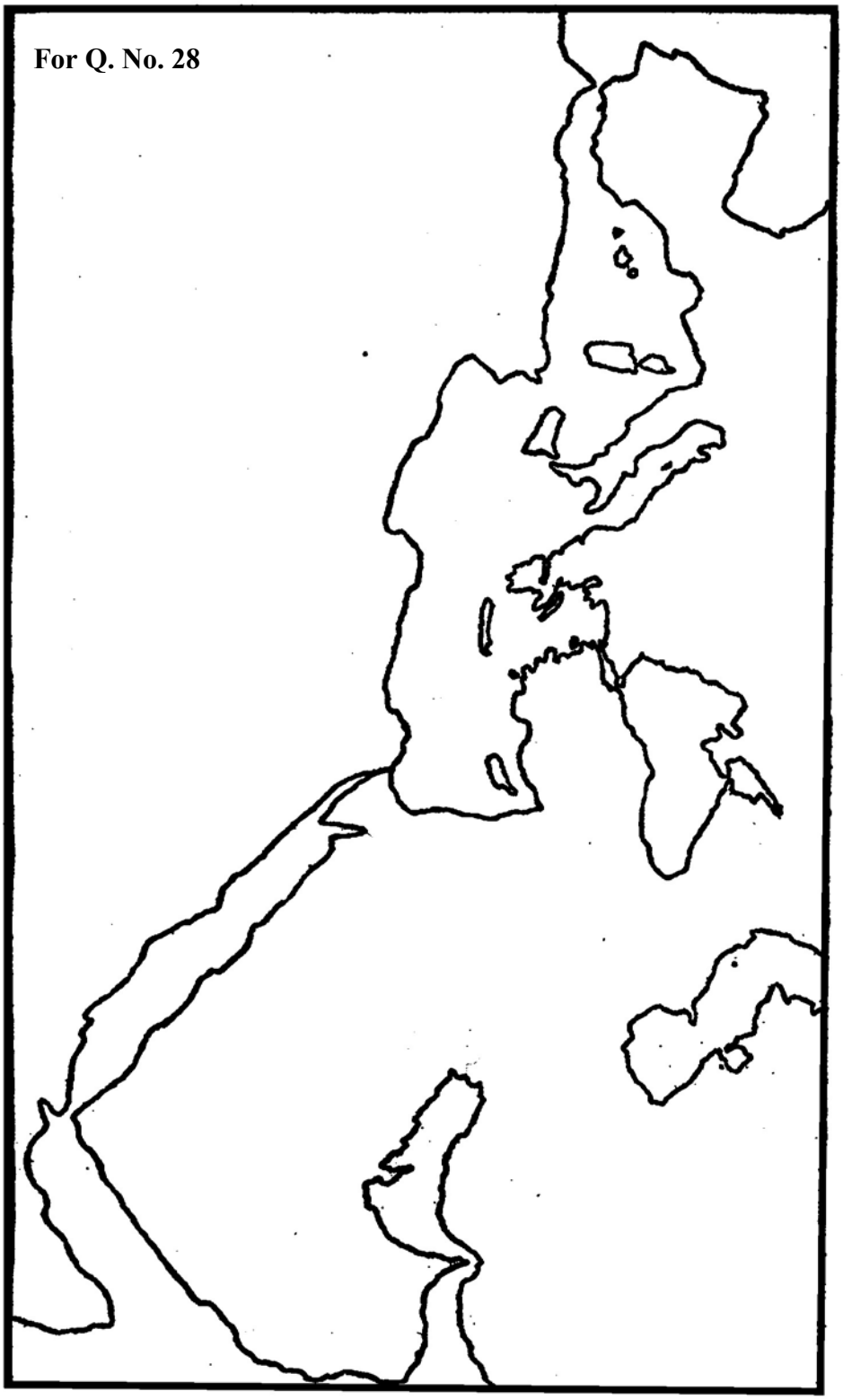

തന്നിരിക്കുന്ന മാപ്പിൽ അബ്ബാസിയ, സെൻജുക്, അയ്യുബിഡ്സ് പ്രദേശങ്ങളും കെയ്റോ, ഡമാസ്കസ്, ബാഗ്ദാദ് എന്നീ സ്ഥലങ്ങളും അടയാളപ്പെടുത്തുക.

29. സിയോണിസ്റ്റ് പ്രസ്ഥാനത്തിന്റെ ഉൽഭവവും വളർച്ചയും ചർച്ച ചെയ്യുക.

30. അറബ്-ഇസ്രായേൽ പ്രതിസന്ധികളും അവയുടെ സ്വഭാവവും ചുരുക്കി വിവരിക്കുക.

31. സയ്യിദ് അലവി തങ്ങളും, ഫസൽ പൂക്കോയ തങ്ങളും, വെളിയംകോട് ഉമർ ഖാസിയും ബ്രിട്ടീഷ് കോളനിവാഴ്യക്കെതിരെ വളരെ തുടക്കത്തിൽ തന്നെ പോരാടിയിരുന്നു. പ്രസ്താവന ശരിയെന്ന് ഉദാഹരണ സഹിതം തെളിയിക്കുക.

32. 1921 ലെ മലബാർ ലഹളയുടെ കാരണങ്ങളും പ്രത്യാഘാതങ്ങളും പരിശോധിക്കുക.

**33 മുതൽ 35 വരെ ഏതെങ്കിലും 2 ചോദ്യങ്ങൾക്ക് ഉത്തരം എഴുതുക. 8 സ്കോർ വീതം.**

**(2 × 8 = 16)**

33. അബ്ബാസിയ കാലത്തെ ശാസ്ത്ര, സാംസ്കാരിക, സാഹിത്യ പുരോഗതിയെ കുറിച്ച് വിവരിക്കുക.

34. ഓട്ടോമൻ തുർക്കികളുടെ കോൺസ്റ്റാന്റിനോപ്പിൽ വിജയത്തെ കുറിച്ചും സുൽത്താൻ സുലൈമാൻ-I ന്റെ കാലത്തെ യശസ്സിനെ കുറിച്ചും വിവരിക്കുക.

35. മധ്യകാല ഇന്ത്യയിലെ ഭരണാധികാരികൾ കലാ-വാസ്തു കലാ രംഗത്ത് നൽകിയ പ്രോത്സാഹനങ്ങൾ വിവരിക്കുക.

---

**Map of Eurasia**

Reg. No. : .....

Name : .....

**SY-45**

# SECOND YEAR HIGHER SECONDARY EXAMINATION, MARCH 2020

Part – III

Time : 2 Hours

## COMPUTER APPLICATION (HUMANITIES)

Cool-off time : 15 Minutes

Maximum : 60 Scores

***General Instructions to Candidates :***

- There is a 'Cool-off time' of 15 minutes in addition to the writing time.
- Use the 'Cool-off time' to get familiar with questions and to plan your answers.
- Read questions carefully before answering.
- Read the instructions carefully.
- Calculations, figures and graphs should be shown in the answer sheet itself.
- Malayalam version of the questions is also provided.
- Give equations wherever necessary.
- Electronic devices except non-programmable calculators are not allowed in the Examination Hall.

***വിദ്യാർത്ഥികൾക്കുള്ള പൊതുനിർദ്ദേശങ്ങൾ :***

- നിർദ്ദിഷ്ട സമയത്തിന് പുറമെ 15 മിനിറ്റ് 'കൂൾ ഓഫ് ടൈം' ഉണ്ടായിരിക്കും.
- 'കൂൾ ഓഫ് ടൈം' ചോദ്യങ്ങൾ പരിചയപ്പെടാനും ഉത്തരങ്ങൾ ആസൂത്രണം ചെയ്യാനും ഉപയോഗിക്കുക.
- ഉത്തരങ്ങൾ എഴുതുന്നതിന് മുമ്പ് ചോദ്യങ്ങൾ ശ്രദ്ധാപൂർവ്വം വായിക്കണം.
- നിർദ്ദേശങ്ങൾ മുഴുവനും ശ്രദ്ധാപൂർവ്വം വായിക്കണം.
- കണക്ക് കൂട്ടലുകൾ, ചിത്രങ്ങൾ, ഗ്രാഫുകൾ, എന്നിവ ഉത്തരപേപ്പറിൽ തന്നെ ഉണ്ടായിരിക്കണം.
- ചോദ്യങ്ങൾ മലയാളത്തിലും നല്കിയിട്ടുണ്ട്.
- ആവശ്യമുള്ള സ്ഥലത്ത് സമവാക്യങ്ങൾ കൊടുക്കണം.
- പ്രോഗ്രാമുകൾ ചെയ്യാനാകാത്ത കാൽക്കുലേറ്ററുകൾ ഒഴികെയുള്ള ഒരു ഇലക്ട്രോണിക് ഉപകരണവും പരീക്ഷാഹാളിൽ ഉപയോഗിക്കുവാൻ പാടില്ല.

## PART – A

**Answer any 5 questions from 1 to 6. Each carries 1 score.** **(5 × 1 = 5)**

1. Choose the odd one out.
   (a) Colours
   (b) Typography
   (c) Unity

2. Which short-cut key is used for inserting a table in Writer ?
   (a) Ctrl + S
   (b) Ctrl + F12
   (c) Shift + F12

3. Which among the following tag has the attribute 'Hidden' ?
   (a) <A>
   (b) <TABLE>
   (c) <EMBED>

4. The columns of a relation are called _____.
   (a) Attribute
   (b) Tuple
   (c) Degree

5. Expansion of GPS is _____.
   (a) Google Positioning System
   (b) Global Positioning System
   (c) Geographic Positioning System

6. SIM stands for _____.
   (a) Subscriber Identity Module
   (b) Subscriber Identity Mobile
   (c) Subscription Identification Mobile

## PART – A

**1 മുതൽ 6 വരെ ചോദ്യങ്ങളിൽ ഏതെങ്കിലും 5 എണ്ണത്തിന് ഉത്തരമെഴുതുക. 1 സ്കോർ വീതം.** **(5 × 1 = 5)**

1. കൂട്ടത്തിൽ പെടാത്തത് തെരഞ്ഞെടുക്കുക
   (a) Colours
   (b) Typography
   (c) Unity

2. Writer ൽ ടേബിൾ ഉൾപ്പെടുത്താനുള്ള ഷോർട്ട്-കട്ട് കീ ഏത് ?
   (a) Ctrl + S
   (b) Ctrl + F12
   (c) Shift + F12

3. താഴെ കൊടുത്തിരിക്കുന്ന ടാഗുകളിൽ 'Hidden' എന്ന ആട്രിബ്യൂട്ട് ഉള്ളത് ഏതിനാണ് ?
   (a) <A>
   (b) <TABLE>
   (c) <EMBED>

4. ഒരു റിലേഷന്റെ നിരകളെ (columns) _____എന്ന് വിളിക്കുന്നു
   (a) Attribute
   (b) Tuple
   (c) Degree

5. GPS എന്നതിന്റെ പൂർണ്ണരൂപം _____ ആകുന്നു.
   (a) Google Positioning System
   (b) Global Positioning System
   (c) Geographic Positioning System

6. SIM എന്നാൽ _____ ആണ്
   (a) Subscriber Identity Module
   (b) Subscriber Identity Mobile
   (c) Subscription Identification Mobile

## PART – B

**Answer any 9 questions from 7 to 18. Each carries 2 scores.** **(9 × 2 = 18)**

7. Write the use of following navigation keys.
   (i) Home
   (ii) End

8. What is watermark ?

9. What is the use of 'Auto Correct' feature in Writer ?

10. Prepare a short note on web server.

11. Name the tags used for the following purposes.
    (i) To display preformatted text
    (ii) To scroll the text or image

12. Briefly explain style rule in CSS.

13. Write two features of dedicated hosting.

14. What is advantage of using SFTP protocol in FTP software ?

15. List the names of major components of database system.

16. Differentiate UNION and INTERSECTION.

17. List any four built-in functions of SQL.

18. What is the difference between Trademark and Industrial design ?

## PART – B

**7 മുതൽ 18 വരെ ചോദ്യങ്ങളിൽ ഏതെങ്കിലും 9 എണ്ണത്തിന് ഉത്തരമെഴുതുക. 2 സ്കോർ വീതം.** **(9 × 2 = 18)**

7. താഴെ കൊടുത്തിരിക്കുന്ന നാവിഗേഷൻ കീകളുടെ ഉപയോഗം എഴുതുക.
   (i) Home
   (ii) End

8. വാട്ടർമാർക്ക് എന്നാൽ എന്ത്?

9. Writer ലെ 'Auto Correct' സവിശേഷതയുടെ ഉപയോഗം എന്ത്?

10. വെബ് സർവറിനെ കുറിച്ച് ഒരു ലഘു കുറിപ്പ് തയ്യാറാക്കുക.

11. താഴെ കൊടുത്തിരിക്കുന്ന ആവശ്യങ്ങൾക്കുള്ള ടാഗുകളുടെ പേരെഴുതുക
   (i) പ്രീഫോർമാറ്റഡ് ടെക്സ്റ്റ് പ്രദർശിപ്പിക്കുന്നതിന്
   (ii) ടെക്സ്റ്റോ ഇമേജോ സ്ക്രോൾ ചെയ്യുന്നതിന്

12. CSSലെ സ്റ്റൈൽ റൂൾ ചുരുക്കി വിവരിക്കുക.

13. ഡെഡിക്കേറ്റഡ് ഹോസ്റ്റിംഗിന്റെ രണ്ട് സവിശേഷതകൾ എഴുതുക.

14. FTP സോഫ്റ്റ്‌വെയറിൽ SFTP പ്രോട്ടോക്കോൾ ഉപയോഗിക്കുന്നത് കൊണ്ടുള്ള മേന്മ എന്താണ്?

15. ഡാറ്റബേസ് സിസ്റ്റത്തിന്റെ പ്രധാന ഘടകങ്ങളുടെ പേരെഴുതുക.

16. UNION ഉം INTERSECTION ഉം തമ്മിലുള്ള വ്യത്യാസം എഴുതുക.

17. ഏതെങ്കിലും നാല് SQL ബിൽട്ട്-ഇൻ ഫങ്ക്ഷനുകളുടെ പേരെഴുതുക.

18. ട്രേഡ് മാർക്ക്, ഇന്റസ്ട്രിയൽ ഡിസൈൻ എന്നിവ തമ്മിലുള്ള വ്യത്യാസം എന്ത്?

## PART – C

**Answer any 9 questions from 19 to 30. Each carries 3 scores.** **(9 × 3 = 27)**

19. Explain any three printing techniques.

20. Briefly explain the features of word processors.

21. Explain the steps involved in preparing a Table of Contents (TOC) in writer.

22. Write an HTML code for displaying the following text items.

    (i) $H_2SO_4$

    (ii) $A^2 + B^2$

    (iii) A > B

23. Explain <IMG> tag and its attributes.

24. Write the output of the following HTML code segment. **(2)**

    (a)
```
<TABLE Border = "1">
<TR>
    <TH> ROLL NUMBER </TH>
    <TH> NAME </TH>
    </TR>
    <TR>
    <TD>10</TD>
    <TD> Arun </TD>
    </TR>
</TABLE>
```

    (b) Differentiate <TH> and <TD> tags. **(1)**

## PART – C

**19 മുതൽ 30 വരെ ചോദ്യങ്ങളിൽ ഏതെങ്കിലും 9 എണ്ണത്തിന് ഉത്തരമെഴുതുക. 3 സ്കോർ വീതം.** **(9 × 3 = 27)**

19. ഏതെങ്കിലും മൂന്ന് പ്രിന്റിംഗ് രീതികൾ വിശദമാക്കുക.

20. വേഡ് പ്രൊസസ്സറുകളുടെ സവിശേഷതകൾ ചുരുക്കി വിവരിക്കുക.

21. Writer ൽ ടാബിൾ ഓഫ് കണ്ടന്റ്സ് (TOC) തയ്യാറാക്കുന്നതിനുള്ള ഘട്ടങ്ങൾ വിശദീകരിക്കുക.

22. താഴെ കൊടുത്തിരിക്കുന്ന ടെക്സ്റ്റ് ഇനങ്ങൾ പ്രദർശിപ്പിക്കുന്നതിനുള്ള HTML കോഡ് എഴുതുക.

    (i) $H_2SO_4$

    (ii) $A^2 + B^2$

    (iii) A > B

23. <IMG> ടാഗും അതിന്റെ ആട്രിബ്യൂട്ടുകളും വിശദീകരിക്കുക.

24. താഴെ കൊടുത്തിരിക്കുന്ന HTML കോഡ് ശകലത്തിന്റെ ഔട്ട്പുട്ട് എഴുതുക. **(2)**

    (a)
```
<TABLE Border = "1">
<TR>
    <TH> ROLL NUMBER </TH>
    <TH> NAME </TH>
    </TR>
    <TR>
    <TD>10</TD>
    <TD> Arun </TD>
    </TR>
</TABLE>
```

    (b) <TH>, <TD> എന്നീ ടാഗുകൾ തമ്മിലുള്ള വ്യത്യാസം എഴുതുക. **(1)**

25. What are the different types of form controls that can be created by <INPUT> tag ?

26. Briefly explain universal selector and type selector with examples.

27. Write any one value for each of the following CSS properties.

    (i) font – style

    (ii) font – weight

    (iii) text – decoration

28. "The DBA is responsible for many critical tasks." Justify this statement.

29. (a) Pick the odd one out and give reason.

    (a) ALTER

    (b) SELECT

    (c) DROP **(2)**

    (b) Name the keyword used with SELECT command to avoid duplication of values in a column. **(1)**

30. Explain the different categories of cyber attacks against government.

## PART – D

**Answer any 2 questions from 31 to 33. Each carries 5 scores.** **(2 × 5 = 10)**

31. (a) Explain how the following formattings are done using writer. **(3)**

    (i) Insert drop caps in a paragraph.

    (ii) Set the header and footer.

    (b) List the four types of paragraph indentations. **(2)**

25. <INPUT> ടാഗ് ഉപയോഗിച്ച് നിർമ്മിക്കാൻ കഴിയുന്ന വിവിധ തരം ഫോം കൺട്രോളുകൾ ഏവ ?

26. യൂണിവേർസൽ സെലക്ടർ (universal selector), ടൈപ്പ് സെലക്ടർ (type selector) എന്നിവ ഉദാഹരണ സഹിതം ചുരുക്കി വിവരിക്കുക.

27. താഴെ കൊടുത്തിരിക്കുന്ന CSS പ്രോപ്പർട്ടികളുടെ ഏതെങ്കിലും ഒരു വില വീതം എഴുതുക.

(i) font – style

(ii) font – weight

(iii) text – decoration

28. "നിരവധി നിർണായക ജോലികൾക്ക് DBA ഉത്തരവാദപ്പെട്ടിരിക്കുന്നു." ഈ പ്രസ്താവനയെ ന്യായീകരിക്കുക.

29. (a) കൂട്ടത്തിൽ പെടാത്തത് തെരഞ്ഞെടുത്ത് കാരണം എഴുതുക.

(a) ALTER

(b) SELECT

(c) DROP **(2)**

(b) ഒരു നിരയിലെ (column) വിലകളുടെ ആവർത്തനം ഒഴിവാക്കാൻ SELECT കമാൻഡിനൊപ്പം ഉപയോഗിക്കുന്ന കീവേഡിന്റെ (keyword) പേരെഴുതുക. **(1)**

30. സർക്കാരിനെതിരായ വിവിധ തരം സൈബർ ആക്രമണങ്ങൾ വിവരിക്കുക.

## PART – D

**31 മുതൽ 33 വരെ ചോദ്യങ്ങളിൽ ഏതെങ്കിലും 2 എണ്ണത്തിന് ഉത്തരമെഴുതുക. 5 സ്കോർ വീതം.** **(2 × 5 = 10)**

31. (a) താഴെ പറയുന്ന ഫോർമാറ്റിംഗുകൾ writer ഉപയോഗിച്ച് എങ്ങനെ ചെയ്യാം എന്ന് വിവരിക്കുക. **(3)**

(i) ഒരു പാരഗ്രാഫിൽ drop caps ഉൾപ്പെടുത്തുക

(ii) Header ഉം footer ഉം ഉൾപ്പെടുത്തുക

(b) നാല് തരം പാരഗ്രാഫ് ഇൻഡന്റേഷനുകളുടെ പേരെഴുതുക. **(2)**

32. (a) Explain list tags in HTML with examples. **(3)**

(b) How will you create a list in HTML in the order of upper case letters ? **(2)**

33. Consider the following incorrect SQL statement.

SELECT ORDER BY Name * FROM Employee;

(a) Identify the table name and attribute from this statement. **(1)**

(b) Rewrite the above as a correct SQL statement. **(2)**

(c) What is the use of ORDER BY clause ? **(2)**

---

32. (a) HTML ലെ ലിസ്റ്റ് ടാഗുകൾ ഉദാഹരണ സഹിതം വിവരിക്കുക. **(3)**

(b) വലിയ അക്ഷരങ്ങളുടെ ക്രമത്തിൽ HTML ൽ ഒരു ലിസ്റ്റ് എങ്ങനെ തയ്യാറാക്കാം? **(2)**

33. താഴെ കൊടുത്തിരിക്കുന്ന തെറ്റായ SQL സ്റ്റേറ്റ്മെന്റ് പരിഗണിക്കുക.

SELECT ORDER BY Name * FROM Employee;

(a) ഈ സ്റ്റേറ്റ്മെന്റിൽ നിന്നും table name, attribute എന്നിവ കണ്ടെത്തുക. **(1)**

(b) ഈ സ്റ്റേറ്റ്മെന്റിനെ ശരിയായ SQL സ്റ്റേറ്റ്മെന്റായി മാറ്റി എഴുതുക. **(2)**

(c) ORDER BY ക്ലോസിന്റെ ഉപയോഗമെന്ത്? **(2)**

Reg. No. : .....

Name : .....

**SY-46**

# SECOND YEAR HIGHER SECONDARY EXAMINATION, MARCH 2020

Part – III

Time : 2 Hours

## COMPUTER APPLICATION (COMMERCE)

Cool-off time : 15 Minutes

Maximum : 60 Scores

***General Instructions to Candidates :***

- There is a 'Cool-off time' of 15 minutes in addition to the writing time.
- Use the 'Cool-off time' to get familiar with questions and to plan your answers.
- Read questions carefully before answering.
- Read the instructions carefully.
- Calculations, figures and graphs should be shown in the answer sheet itself.
- Malayalam version of the questions is also provided.
- Give equations wherever necessary.
- Electronic devices except non-programmable calculators are not allowed in the Examination Hall.

***വിദ്യാർത്ഥികൾക്കുള്ള പൊതുനിർദ്ദേശങ്ങൾ :***

- നിർദ്ദിഷ്ട സമയത്തിന് പുറമെ 15 മിനിറ്റ് 'കൂൾ ഓഫ് ടൈം' ഉണ്ടായിരിക്കും.
- 'കൂൾ ഓഫ് ടൈം' ചോദ്യങ്ങൾ പരിചയപ്പെടാനും ഉത്തരങ്ങൾ ആസൂത്രണം ചെയ്യാനും ഉപയോഗിക്കുക.
- ഉത്തരങ്ങൾ എഴുതുന്നതിന് മുമ്പ് ചോദ്യങ്ങൾ ശ്രദ്ധാപൂർവ്വം വായിക്കണം.
- നിർദ്ദേശങ്ങൾ മുഴുവനും ശ്രദ്ധാപൂർവ്വം വായിക്കണം.
- കണക്ക് കൂട്ടലുകൾ, ചിത്രങ്ങൾ, ഗ്രാഫുകൾ, എന്നിവ ഉത്തരപേപ്പറിൽ തന്നെ ഉണ്ടായിരിക്കണം.
- ചോദ്യങ്ങൾ മലയാളത്തിലും നല്കിയിട്ടുണ്ട്.
- ആവശ്യമുള്ള സ്ഥലത്ത് സമവാക്യങ്ങൾ കൊടുക്കണം.
- പ്രോഗ്രാമുകൾ ചെയ്യാനാകാത്ത കാൽക്കുലേറ്ററുകൾ ഒഴികെയുള്ള ഒരു ഇലക്ട്രോണിക് ഉപകരണവും പരീക്ഷാഹാളിൽ ഉപയോഗിക്കുവാൻ പാടില്ല.

## PART – A

**Answer any 5 questions from 1 to 6. Each carries 1 Score.** **(5 × 1 = 5)**

1. Accessing each element of an array at least once to perform any operation is known as _____.

2. Variables used in the function definition is known as _____.

3. Which among the following is an empty tag ?

   (a) <TABLE> (b) <FRAMESET>

   (c) <FRAME> (d) <FORM>

4. Name the type of database user who interact with the database through the pre-written application program.

5. Which DML Command is used to retrive information from specified column in a table ?

6. Write the full form of MIS.

## PART – B

**Answer any 9 questions from 7 to 18. Each carries 2 Scores.** **(9 × 2 = 18)**

7. What is token in C++ ?

8. Write the use of break statement in C++

9. Rewrite the following code using for loop.

```
sum = 0;
i = 0;
while (i<10)
{
    sum = sum + i;
    i = i + 1;
}
cout «"sum = "«sum;
```

## PART – A

**1 മുതൽ 6 വരെ ചോദ്യങ്ങളിൽ ഏതെങ്കിലും 5 എണ്ണത്തിന് ഉത്തരം എഴുതുക. 1 സ്കോർ വീതം.** **(5 × 1 = 5)**

1. ഏതെങ്കിലും പ്രവർത്തനം നടത്താൻ ഒരു Array യിലെ ഒരോ അംഗങ്ങളേയും ഒരു തവണയെങ്കിലും ആക്സസ് ചെയ്യുന്നതിനെ _____ എന്നു പറയുന്നു.

2. ഫങ്ഷൻ നിർവചനത്തിൽ ഉപയോഗിക്കുന്ന വേരിയബിളുകളെ _____ എന്നുപറയുന്നു.

3. താഴെ പാറയുന്നവയിൽ ഏതാണ് empty ടാഗ്?
   (a) <TABLE> (b) <FRAMESET>
   (c) <FRAME> (d) <FORM>

4. മുൻകൂട്ടി എഴുതിയ ആപ്ലിക്കേഷൻ പ്രോഗ്രാം വഴി ഡാറ്റാ ബേസുമായി സംവദിക്കുന്ന ഡാറ്റാ ബേസ് യൂസറുടെ പേരെഴുതുക.

5. ഒരു ടേബിളിലെ നിർദ്ദിഷ്ട നിരയിൽ നിന്ന് വിവരങ്ങൾ വീണ്ടെടുക്കാൻ ഏത് DML കമാൻഡാണ് ഉപയോഗിക്കുന്നത്?

6. MIS ന്റെ പൂർണ്ണരൂപം എഴുതുക.

## PART – B

**7 മുതൽ 18 വരെ ചോദ്യങ്ങളിൽ ഏതെങ്കിലും 9 എണ്ണത്തിന് ഉത്തരമെഴുതുക. 2 സ്കോർ വീതം.** **(9 × 2 = 18)**

7. C++ലെ ടോക്കൺ എന്താണ്?

8. C++ break സ്റ്റേറ്റ്മെന്റിന്റെ ഉപയോഗം എഴുതുക.

9. താഴെ കൊടുത്തിരിക്കുന്ന കോഡ് for loop ഉപയോഗിച്ച് മാറ്റി എഴുതുക.

```
sum = 0;
i = 0;
while (i<10)
{
    sum = sum + i;
    i = i + 1;
}
cout «"sum = "«sum;
```

10. Consider the following declaration

int arr[5] = {1, 5, 8, 3, 19};

(a) Write the value of arr [3]

(b) What will be the value of arr [4] – 5;

11. Write the difference between getchar( ) and put char( )

12. Write the use of the following tags :

(a) <B> (b) <I>

(c) <U> (d) <Q>

13. Write any two attributes of <TR> tag.

14. What is CMS ? Write the use of CMS.

15. Define the following :

(a) Entity

(b) Relation

16. Write any two Benefits of ERP System.

17. What is SCM ?

18. What is Infringement ?

10. താഴെ കൊടുത്തിരിക്കുന്ന ഡിക്ലറേഷൻ പരിഗണിക്കുക

Int arr[5] = {1, 5, 8, 3, 19};

(a) arr [3] യുടെ വില എഴുതുക.

(b) arr [4] – 5 ന്റെ മൂല്യം എന്തായി രിക്കും?

11. getchar( ) ഉം putchar( ) ഉം തമ്മിലുള്ള വ്യത്യാസം എഴുതുക.

12. താഴെ പറയുന്ന ടാഗുകളുടെ ഉപയോഗം എഴുതുക.

(a) <B> (b) <I>

(c) <U> (d) <Q>

13. <TR> ടാഗിന്റെ ഏതെങ്കിലും രണ്ട് അട്രിബ്യൂട്ടുകൾ എഴുതുക.

14. എന്താണ് CMS ? CMS ന്റെ ഉപയോഗം എഴുതുക.

15. താഴെ പറയുന്നവ നിർവ്വചിക്കുക :

(a) Entity

(b) Relation

16. ERP സിസ്റ്റത്തിന്റെ ഏതെങ്കിലും രണ്ട് മേന്മകൾ എഴുതുക.

17. എന്താണ് SCM ?

18. Infringement എന്നാൽ എന്ത് ?

## PART – C

**Answer any 9 questions from 19 to 30. Each carries 3 Scores.** **(9 × 3 = 27)**

19. What is entry-controlled loop in C++ ? Write the Syntax of any one entry-controlled loop.

20. Write appropriate array declaration for the following :
    (a) to store height of 10 students in a class
    (b) to store name of your school
    (c) to store age of 50 students

21. Write the service associated with the following software port number :

| Port Number | Service |
|---|---|
| 25 | |
| 80 | |
| 443 | |

22. Compare client side scripting and server side scripting.

23. Write HTML code to get the following output using ordered list

| |
|---|
| III. PRINTER |
| IV. MONITOR |
| V. PLOTTER |

24. Write the names and use of three attributes of <FORM> tag.

25. Write the use of the following Built-in functions property in JavaScript :
    (a) toUpperCase( )
    (b) length
    (c) charAt( )

## PART – C

**19 മുതൽ 30 വരെ ചോദ്യങ്ങളിൽ ഏതെങ്കിലും 9 എണ്ണത്തിന് ഉത്തരമെഴുതുക. 3 സ്കോർ വീതം.** **(9 × 3 = 27)**

19. C++ ലെ എൻട്രികൺട്രോൾഡ് ലൂപ്പ് എന്നാൽ എന്ത് ? എതെങ്കിലും ഒരു എൻട്രികൺട്രോൾഡ് ലൂപ്പിന്റെ Syntax എഴുതുക.

20. താഴെപറയുന്നവയ്ക്ക് അനുയോജ്യമായ Array ഡിക്ലറേഷൻ എഴുതുക :
    (a) ഒരു ക്ലാസിലെ 10 വിദ്യാർഥികളുടെ ഉയരം സംഭരിക്കുന്നതിന്
    (b) നിങ്ങളുടെ സ്ക്കൂളിന്റെ പേര് സംഭരിക്കുന്നതിന്
    (c) 50 വിദ്യാർത്ഥികളുടെ പ്രായം സംഭരിക്കുന്നതിന്

21. താഴെ പറയുന്ന സോഫ്റ്റ്‌വേയർ പോർട്ട് നമ്പറുമായി ബന്ധപ്പെട്ട സേവനം എഴുതുക.

| പോർട്ട് നമ്പർ | സേവനം |
|---|---|
| 25 | |
| 80 | |
| 443 | |

22. client side scripting ഉം server side scripting ഉം തമ്മിൽ താരതമ്യം ചെയ്യുക

23. താഴെ പറയുന്ന ഔട്ട്പുട്ട് ലഭിക്കുന്നതിനുള്ള HTML കോഡ് ordered list ഉപയോഗിച്ച് എഴുതുക.

| | |
|---|---|
| III. | PRINTER |
| IV. | MONITOR |
| V. | PLOTTER |

24. <FORM> ടാഗിന്റെ മൂന്ന് ആട്രിബ്യൂട്ടുകളുടെ പേരും ഉപയോഗവും എഴുതുക.

25. ജാവാ സ്ക്രിപ്റ്റിലെ താഴെ പറയുന്ന ബിൽട്ട് ഇൻ ഫങ്ഷനുകളുടെ പ്രോപർട്ടിയുടെ ഉപയോഗം എഴുതുക.
    (a) toUpperCase( )
    (b) length
    (c) charAt( )

26. What is FTP client software ? Write an example for it.

27. What is key in DBMS ? Write the difference between candidate key and foreign key.

28. Briefly explain the three levels of data abstraction in DBMS.

29. Write the name and use of any three column constraints in SQL.

30. "There are cyber crimes against individuals, against property and against government." Briefly explain any three cyber crimes against individuals.

## PART – D

**Answer any 2 questions from 31 to 33. Each carries 5 Scores.** **(2 × 5 = 10)**

31. Consider the following code :

```
int add (int a, int b)
{
  int c;
  c = a + b;
  Return c;
}
int main ( )
{
  int x = 10, y = 25, z;
  z = add (x, y);
  cout << z;
  return 0;
}
```

(a) Write formal arguments and actual arguments in the above code.

(b) Write output of the above code.

(c) Which type of function Call is used in the above code ? Explain.

26. എന്താണ് FTP client software ? അതിന് ഒരു ഉദാഹരണം എഴുതുക.

27. DBMS ലെ key എന്നാൽ എന്ത് ? Candidate key ഉം foreign key ഉം തമ്മിലുള്ള വ്യത്യാസം എന്ത് ?

28. DBMS ലെ data abstraction ന്റെ മൂന്നു തലങ്ങൾ ചുരുക്കി വിവരിക്കുക.

29. SQL ലെ ഏതെങ്കിലും മൂന്നു Column Constraintകളുടെ പേരും ഉപയോഗവും എഴുതുക.

30. "വ്യക്തികൾക്കെതിരായും, സ്വത്തിനെതിരായും സർക്കാരിനെതിരായും സൈബർ കുറ്റകൃത്യങ്ങൾ ഉണ്ടാകറുണ്ട്. വ്യക്തികൾക്കെതിരായ മൂന്ന് സൈബർ കുറ്റകൃത്യങ്ങളെ കുറിച്ച് ചുരുക്കി വിവരിക്കുക.

## PART – D

**31 മുതൽ 33 വരെ ചോദ്യങ്ങളിൽ ഏതെങ്കിലും 2 എണ്ണത്തിന് ഉത്തരമെഴുതുക. 5 സ്കോർ വീതം.** **(2 × 5 = 10)**

31. Consider the following code :

```
int add (int a, int b)
{
  int c;
  c = a + b;
  Return c;
}
int main ( )
{
  int x = 10, y = 25, z;
  z = add (x, y);
  cout << z;
  return 0;
}
```

(a) മുകളിലെ കോഡിലെ formal arguments ഉം actual arguments ഉം എഴുതുക.

(b) മുകളിലെ കോഡിന്റെ ഔട്ട്പുട്ട് എഴുതുക.

(c) മുകളിലെ കോഡിൽ ഏത് തരം ഫങ്ഷൻ കോൾ ഉപയോഗിച്ചിരിക്കുന്നു ? വിശദീകരിക്കുക.

32. Write the value of z in the following JavaScript Code.

(a)
```
var x, y, z;
x = 15;
y = 6;
z = x % y;
```

(b)
```
var x, y, z;
x = "JavaScript";
y = "Programming",
z = p + q;
```

(c)
```
var  x, y, z;
x = 25;
y = 5;
x/ = y;
z = x + 6;
```

(d)
```
var x, z;
x = "JavaScript";
z = isNaN (x);
```

(e)
```
var x, z;
x = "JAVASCRIPT";
z = x.toLowerCase( );
```

33. Consider the table employee given below :

| EMPID | EMPNAME | DESIGNATION | BASIC |
|---|---|---|---|
| 1001 | ARUN | CLERK | 25000 |
| 1002 | RAJU | SALESMAN | 15000 |
| 1007 | FATHIMA | MANAGER | 40000 |
| 1010 | JOHN | MANAGER | 40000 |
| 1015 | AJITH | SALESMAN | 15000 |

Write SQL statements for the following :

(a) Display the details of all employees.

(b) Display the details of employees in ascending order of their basic pay

(c) Display name and designation of employees whose name starts with the letter 'A'

(d) Increase the basic pay of clerk by ₹ 3,000.

(e) Display all employees except manager and clerk.

32. താഴെ പറയുന്ന JavaScript കോഡിൽ z ന്റെ മൂല്യം എഴുതുക.

(a) var *x*, y, z;
*x* = 15;
y = 6;
z = *x* % y;

(b) var *x*, y, z;
*x* = "JavaScript";
y = "Programming",
z = p + q;

(c) var *x*, y, z;
*x* = 25;
y = 5;
*x*/ = y;
z = *x* + 6;

(d) var *x*, z;
*x* = "JavaScript";
z = isNaN (*x*);

(e) var *x*, z;
*x* = "JAVASCRIPT";
z = *x*.toLowerCase( );

33. താഴെ കൊടുത്തിരിക്കുന്ന EMPLOYEE ടേബിൾ പരിഗണിക്കുക :

| EMPID | EMPNAME | DESIGNATION | BASIC |
|---|---|---|---|
| 1001 | ARUN | CLERK | 25000 |
| 1002 | RAJU | SALESMAN | 15000 |
| 1007 | FATHIMA | MANAGER | 40000 |
| 1010 | JOHN | MANAGER | 40000 |
| 1015 | AJITH | SALESMAN | 15000 |

ഇനിപറയുന്നവയ്ക്കായി SQL സ്റ്റേറ്റ്മെന്റുകൾ എഴുതുക :

(a) എല്ലാ ജീവനക്കാരുടേയും വിശദാംശങ്ങൾ പ്രദർശിപ്പിക്കുന്നതിന്

(b) ജീവനക്കാരുടെ വിശദാംശംങ്ങൾ അവരുടെ basic payയുടെ ആരോഹണ ക്രമത്തിൽ പ്രദർശിപ്പിക്കുന്നതിന്.

(c) 'A' എന്ന അക്ഷരത്തിൽ ആരംഭിക്കുന്ന ജീവനക്കാരുടെ name, designation എന്നിവ പ്രദർശിപ്പിക്കുന്നതിന്

(d) clerkന്റെ basic pay 3,000 രൂപ വർദ്ധിപ്പിക്കുന്നതിന്

(e) Manager ഉം clerk ഉം ഒഴികെയുള്ള എല്ലാ ജീവനക്കാരേയും പ്രദർശിപ്പിക്കുന്നതിന്.

Reg. No. : .....

Name : .....

**SY-47**

# SECOND YEAR HIGHER SECONDARY EXAMINATION, MARCH 2020

Part – III

Time : 2 Hours

## JOURNALISM

Cool-off time : 15 Minutes

Maximum : 60 Scores

***General Instructions to Candidates :***

- There is a 'Cool-off time' of 15 minutes in addition to the writing time.
- Use the 'Cool-off time' to get familiar with questions and to plan your answers.
- Read questions carefully before answering.
- Read the instructions carefully.
- Malayalam version of the questions is also provided.

***വിദ്യാർത്ഥികൾക്കുള്ള പൊതുനിർദ്ദേശങ്ങൾ :***

- നിർദ്ദിഷ്ട സമയത്തിന് പുറമെ 15 മിനിറ്റ് 'കൂൾ ഓഫ് ടൈം' ഉണ്ടായിരിക്കും.
- 'കൂൾ ഓഫ് ടൈം' ചോദ്യങ്ങൾ പരിചയപ്പെടാനും ഉത്തരങ്ങൾ ആസൂത്രണം ചെയ്യാനും ഉപയോഗിക്കുക.
- ഉത്തരങ്ങൾ എഴുതുന്നതിന് മുമ്പ് ചോദ്യങ്ങൾ ശ്രദ്ധാപൂർവ്വം വായിക്കണം.
- നിർദ്ദേശങ്ങൾ മുഴുവനും ശ്രദ്ധാപൂർവ്വം വായിക്കണം.
- ചോദ്യങ്ങൾ മലയാളത്തിലും നല്കിയിട്ടുണ്ട്.

## SECTION – A

**Answer all the questions from 1 to 6 in a word or sentence. Each carries 1 score :**

**(6 × 1 = 6)**

1. What is the importance of KISAN KANYA in the history of Indian Cinema ?
   (First Sound Film, First 3D Film, First Colour Film, First 70 mm Film)

2. Name the newspaper, which carried first print advertisement in India.
   (Mathrubhumi, The Hindu, Bengal Gazette, Calcutta Chronicle)

3. Publisher of JANAPATHAM Magazine.

4. Who are the target audience of business magazines ?

5. Kochi FM station began its broadcast on _____.
   (November 1, 1989; December 1, 1989; November 1, 1988; December 1, 1988)

6. What is the purpose of Cover letter ?

## SECTION – B

**Answer any 5 questions from 7 to 12. Each carries 2 scores :** **(5 × 2 = 10)**

7. Define photo features.

8. Write about any two traditional tools of Corporate Communication.

9. What is Radio Newsreel ?

10. 'Pull quotes' are attractive magazine design element. Substantiate this statement.

11. Write brief notes on –
    (a) Personal blog
    (b) Corporate blog

12. Differentiate technical reports and technical proposals.

## SECTION – A

**1 മുതൽ 6 വരെ എല്ലാ ചോദ്യങ്ങൾക്കും ഒറ്റവാക്കിലോ, വാചകത്തിലോ ഉത്തരമെഴുതുക. 1 സ്കോർ വിതം.** **(6 × 1 = 6)**

1. ഇന്ത്യൻ സിനിമാ ചരിത്രത്തിൽ 'കിസാൻ കന്യ' എന്ന സിനിമയ്ക്കുള്ള പ്രാധാന്യം എന്ത് ?
   (ആദ്യ ശബ്ദ സിനിമ, ആദ്യ ത്രീഡി സിനിമ, ആദ്യ കളർ സിനിമ, ആദ്യ 70 mm സിനിമ)

2. ആദ്യമായി പരസ്യം അച്ചടിച്ച ഇന്ത്യയിലെ വർത്തമാന പത്രത്തിന്റെ പേരെഴുതുക.
   (മാതൃഭൂമി, ദി ഹിന്ദു, ബംഗാൾ ഗസറ്റ്, കൽക്കട്ട ക്രോണിക്കൾ)

3. 'ജനപഥം' മാഗസിന്റെ പ്രസാധകർ.

4. ബിസിനസ് മാഗസിനുകൾ ലക്ഷ്യം വെക്കുന്ന വായനക്കാർ ?

5. കൊച്ചി എഫ്. എം. സ്റ്റേഷൻ _____ മുതൽ പ്രക്ഷേപണം ആരംഭിച്ചു.
   (നവംബർ 1, 1989, ഡിസംബർ 1, 1989, നവംബർ 1, 1988, ഡിസംബർ 1, 1988)

6. കവർ ലെറ്ററിന്റെ ഉദ്ദേശ്യമെന്താണ്?

## SECTION – B

**7 മുതൽ 12 വരെ ചോദ്യങ്ങളിൽ ഏതെങ്കിലും 5 എണ്ണത്തിന് ഉത്തരമെഴുതുക. 2 സ്കോർ വിതം :** **(5 × 2 = 10)**

7. ഫോട്ടോ ഫീച്ചർ എന്തെന്ന് നിർവ്വചിക്കുക.

8. കോർപ്പറേറ്റ് കമ്മ്യൂണിക്കേഷനിൽ ഉപയോഗിക്കുന്ന പരമ്പരാഗത സാമഗ്രികളിൽ ഏതെങ്കിലും രണ്ടെണ്ണത്തെ കുറിച്ചെഴുതുക.

9. റേഡിയോ ന്യൂസ്റീൽ എന്നാൽ എന്ത് ?

10. മാഗസിൻ ഡിസൈനിന്റെ ആകർഷക ഘടകങ്ങളിലൊന്നാണ് 'പുൾ ക്വാട്സ്.' ഈ പ്രസ്താവനയെ സാധുകരിക്കുക.

11. ചെറു കുറിപ്പ് എഴുതുക.
    (a) പേഴ്സണൽ ബ്ലോഗ്
    (b) കോർപ്പറേറ്റ് ബ്ലോഗ്

12. ടെക്നിക്കൽ റിപ്പോർട്ടുകളും ടെക്നിക്കൽ പ്രൊപ്പോസുകളും തമ്മിലുള്ള വ്യത്യാസം എഴുതുക.

## SECTION – C

**Answer any 4 questions from 13 to 17, not exceeding 40 words. Each carries 3 Scores.** **(4 × 3 = 12)**

13. Briefly explain the history of TV in India.

14. List the principles of magazine Editing.

15. Prepare a review of a film, you have seen recently for your school magazine.

16. How transit advertising differ from other outdoor Advertisements ?

17. Followings are some of the milestones of Internet revolution in India. Arrange them according to their occurrence.
    (a) India's news portal rediff.com launched.
    (b) ERNET established a hub in Bangalore to provide TCP/IP level connectivity.
    (c) The Internet gateway opened at Mumbai under VSNL.

## SECTION – D

**Answer any 5 questions from 18 to 23, not exceeding 60 words. Each carries 4 Scores.** **(5 × 4 = 20)**

18. What are the professional qualities essential for a good radio presenter ?

19. Explain the characteristics of online journalism.

20. Briefly describe the design of an Instruction manual.

21. Various types of shots can be taken from different Camera movements. Explain the Camera lens movement, Camera head movements and whole Camera movements.

22. PR personnel use various tools for effective communication. Explain.

23. Match the following :

| Film | Director |
|---|---|
| A. Thanneer Thanneer | S. Nottani |
| B. Madhumati | K. Balachander |
| C. Shree 420 | Bimal Roy |
| D. Balan | Raj Kapoor |

## SECTION – C

**13 മുതൽ 17 വരെ ചോദ്യങ്ങളിൽ ഏതെങ്കിലും 4 എണ്ണത്തിന് 40 വാക്കുകളിൽ കവിയാതെ ഉത്തരമെഴുതുക. 3 സ്കോർ വീതം.** **(4 × 3 = 12)**

13. ഇന്ത്യയിലെ ടെലിവിഷൻ ചരിത്രത്തെ ചുരുക്കി വിവരിക്കുക.

14. മാഗസിൻ എഡിറ്റിംഗിന്റെ തത്വങ്ങളെ ലിസ്റ്റ് ചെയ്യുക.

15. നിങ്ങളുടെ സ്കൂൾ മാഗസിന് വേണ്ടി സമീപകാലത്തു കണ്ട ഒരു സിനിമയെ നിരൂപണം ചെയ്യുക.

16. മറ്റുള്ള ഔട്ട്ഡോർ പരസ്യങ്ങളിൽ നിന്നും ട്രാൻസിറ്റ് പരസ്യങ്ങൾ എപ്രകാരം വേർപ്പെട്ടിരിക്കുന്നു ?

17. ഇന്ത്യയിലെ ഇന്റർനെറ്റ് വിപ്ലവത്തിന്റെ ചില നാഴിക കല്ലുകൾ ചുവടെ നൽകിയിരിക്കുന്നു. അവയുടെ ശരിയായ ക്രമം കണ്ടത്തി രേഖപ്പെടുത്തുക.
    (a) ഇന്ത്യയുടെ വാർത്താ പോർട്ടലായ റീഡിഫ്. കോം പ്രവർത്തനം ആരംഭിച്ചു.
    (b) TCP/IP തല കണക്ടിവിറ്റിക്ക് വേണ്ടി ERNET ബാംഗ്ലൂരിൽ ഒരു ഹബ്ബ് സ്ഥാപിച്ചു.
    (c) VSNL-ന്റെ കീഴിൽ മുംബൈയിൽ ഇന്റർനെറ്റ് ഗേറ്റ്വേ ആരംഭിച്ചു.

## SECTION – D

**18 മുതൽ 23 ഏതെങ്കിലും 5 ചോദ്യങ്ങൾക്ക് 60 വാക്കുകളിൽ കവിയാതെ ഉത്തരമെഴുതുക. 4 സ്കോർ വീതം.** **(5 × 4 = 20)**

18. മികച്ച റേഡിയോ അവതാരകന് വേണ്ട ഗുണങ്ങൾ എന്തെല്ലാം ?

19. ഓൺലൈൻ ജേർണലിസത്തിന്റെ സവിശേഷതകൾ എന്തെല്ലാം ?

20. ഇൻസ്ട്രക്ഷൻ മാനുവൽ ഡിസൈനിനെ കുറിച്ച് ചുരുക്കി എഴുതുക.

21. വ്യത്യസ്തങ്ങളായ ക്യാമറാ ചലനങ്ങളിലൂടെ നമുക്ക് വിവിധതരം ഷോട്ടുകൾ എടുക്കാൻ കഴിയും. ക്യാമറാ ലെൻസ് ചലനങ്ങൾ, ക്യാമറാ ഹെഡ്ചലനങ്ങൾ, ക്യാമറാ ചലനങ്ങൾ എന്നിവയെ വിശദീകരിക്കുക.

22. ഫലപ്രദമായ ആശയവിനിമയത്തിനു വേണ്ടി PR രംഗത്തുള്ള വ്യക്തികൾ വിവിധതരം സാമഗ്രികൾ ഉപയോഗിക്കാറുണ്ട്. വിശദമാക്കുക.

23. ചേരും പടി ചേർക്കുക :

| സിനിമ | സംവിധായകൻ |
|---|---|
| A. തണ്ണീർ തണ്ണീർ | എസ്. നൊട്ടാണി |
| B. മധുമതി | കെ. ബാലചന്ദർ |
| C. ശ്രീ 420 | ബിമൽ റോയ് |
| D. ബാലൻ | രാജ് കപൂർ |

## SECTION – E

**Answer any 2 questions from 24 to 26, not exceeding 120 words. Each carries 6 Scores.** **(2 × 6 = 12)**

24. Define online advertising. Explain the examples of online advertising.

25. Trace the contributions of following personalities to the development of film.
    (a) Charlie Chaplin
    (b) Satyajith Ray
    (c) G. Aravindan

26.

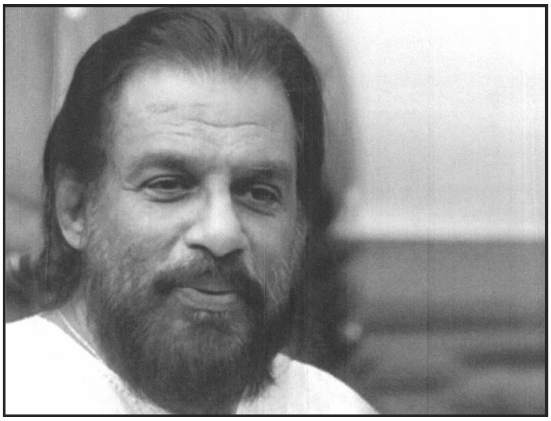

Identify the personality and write a profile.

**Hints :**

Born in Fort Kochi, 1940

Guru : Chemmangudi

Ganabhooshanam from RLV music Academy

Playback Singer, Classical Musician

First Song recorded at 1961

Won National Awards

State awards for 23 times Since 1970

Wife : Prabha, 3 Sons

Established Tharanganisari

Awarded Padma Vibhushan

## SECTION – E

**24 മുതൽ 26 വരെ ചോദ്യങ്ങളിൽ ഏതെങ്കിലും 2 എണ്ണത്തിന് 120 വാക്കുകളിൽ കവിയാതെ ഉത്തരമെഴുതുക. 6 സ്കോർ വീതം.** **(2 × 6 = 12)**

24. ഓൺലൈൻ പരസ്യങ്ങളെ നിർവ്വചിക്കുക. ഓൺലൈൻ പരസ്യങ്ങളെ ഉദാഹരണ സഹിതം വിശദമാക്കുക.

25. സിനിമയുടെ വളർച്ചക്ക് താഴെ പറയുന്ന വ്യക്തികൾ നൽകിയ സംഭാവനകളെ കുറിപ്പെഴുതുക.
    (a) ചാർളീ ചാപ്ലിൻ
    (b) സത്യജിത് റേ
    (c) ജി. അരവിന്ദൻ

26.

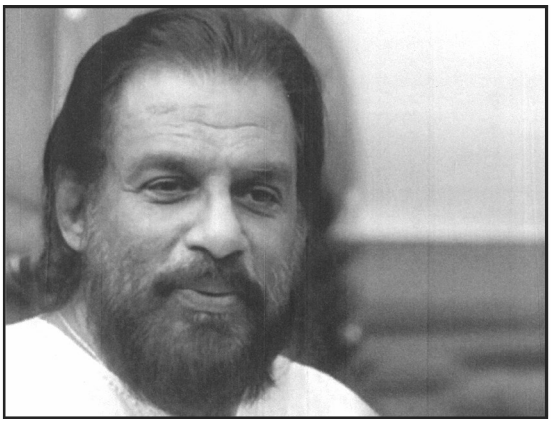

ചിത്രത്തിലെ വ്യക്തിത്വത്തെ തിരിച്ചറിഞ്ഞ് പ്രൊഫൈൽ തയ്യാറാക്കുക.

**സൂചനകൾ:**

ജനനം : 1940 ഫോർട്ട് കൊച്ചി
ഗുരു : ശെമ്മാങ്കുടി
RLV മ്യൂസിക് അക്കാദമിയിൽ നിന്ന് ഗാനഭൂഷണം
പിന്നണിഗായകൻ, ശാസ്ത്രീയ സംഗീതജ്ഞൻ
1961 ൻ ആദ്യ ഗാനം റിക്കോർഡ് ചെയ്തു.
ദേശീയ പുരസ്കാര ജേതാവ്
1970 വരെ 23 തവണ സംസ്ഥാന അവാർഡ്
ഭാര്യ : പ്രഭ 3 ആൺമക്കൾ
തരംഗനിസരി സ്ഥാപിച്ചു
പദ്മവിഭൂഷൻ ലഭിച്ചു

Reg. No. : .....

Name : .....

**SY-48**

# SECOND YEAR HIGHER SECONDARY EXAMINATION, MARCH 2020

Part – III

Time : 2½ Hours

## BUSINESS STUDIES

Cool-off time : 15 Minutes

Maximum : 80 Scores

***General Instructions to Candidates :***

- There is a 'Cool-off time' of 15 minutes in addition to the writing time.
- Use the 'Cool-off time' to get familiar with questions and to plan your answers.
- Read questions carefully before answering.
- Read the instructions carefully.
- Calculations, figures and graphs should be shown in the answer sheet itself.
- Malayalam version of the questions is also provided.
- Give equations wherever necessary.
- Electronic devices except non-programmable calculators are not allowed in the Examination Hall.

***വിദ്യാർത്ഥികൾക്കുള്ള പൊതുനിർദ്ദേശങ്ങൾ :***

- നിർദ്ദിഷ്ട സമയത്തിന് പുറമെ 15 മിനിറ്റ് 'കൂൾ ഓഫ് ടൈം' ഉണ്ടായിരിക്കും.
- 'കൂൾ ഓഫ് ടൈം' ചോദ്യങ്ങൾ പരിചയപ്പെടാനും ഉത്തരങ്ങൾ ആസൂത്രണം ചെയ്യാനും ഉപയോഗിക്കുക.
- ഉത്തരങ്ങൾ എഴുതുന്നതിന് മുമ്പ് ചോദ്യങ്ങൾ ശ്രദ്ധാപൂർവ്വം വായിക്കണം.
- നിർദ്ദേശങ്ങൾ മുഴുവനും ശ്രദ്ധാപൂർവ്വം വായിക്കണം.
- കണക്ക് കൂട്ടലുകൾ, ചിത്രങ്ങൾ, ഗ്രാഫുകൾ, എന്നിവ ഉത്തരപേപ്പറിൽ തന്നെ ഉണ്ടായിരിക്കണം.
- ചോദ്യങ്ങൾ മലയാളത്തിലും നല്കിയിട്ടുണ്ട്.
- ആവശ്യമുള്ള സ്ഥലത്ത് സമവാക്യങ്ങൾ കൊടുക്കണം.
- പ്രോഗ്രാമുകൾ ചെയ്യാനാകാത്ത കാൽക്കുലേറ്ററുകൾ ഒഴികെയുള്ള ഒരു ഇലക്ട്രോണിക് ഉപകരണവും പരീക്ഷാഹാളിൽ ഉപയോഗിക്കുവാൻ പാടില്ല.

**Answer all questions from 1 to 9. Each carries 1 Score.** **(9 × 1 = 9)**

1. Interaction of domestic economy with the rest of the world economy is termed as _____.

   (a) Liberalisation (b) Globalisation

   (c) Privatisation (d) Demonetisation

2. _____ organisation structure leads product specialisation.

3. Choose the correct equation relating to working capital.

   (a) Current Assets + Fixed Assets

   (b) Current Assets – Current Liabilities

   (c) Current Assets – Fixed Liabilities

   (d) Current Assets + Current Liabilities

4. Find the odd one relating to the features of management principles.

   (a) Universal (b) Flexible

   (c) Behavioural (d) Rigidity

5. Mr. Babu is the Chief Executive Officer of Premier Ltd. Name the level of management he belongs.

   (a) Top level (b) Middle level

   (c) Supervisory level (d) Lower level

6. Fill in the blanks as per hint given :

   The Prevention of Food Adulteration Act : 1954

   The Consumer Protection Act : ?

7. Which is called as "Silent Salesman" in a market ?

   (a) Grading (b) Trade Mark

   (c) Packaging (d) Branding

8. PERT stands for _____.

9. Name the organisational structure which increases managerial and operational efficiency.

**1 മുതൽ 9 വരെയുള്ള എല്ലാ ചോദ്യങ്ങൾക്കും ഉത്തരമെഴുതുക. 1 സ്കോർ വീതം. (9 × 1 = 9)**

1. ആഭ്യന്തര സമ്പദ് ഘടനയെ ലോക സമ്പദ് ഘടനയുമായി ബന്ധിപ്പിക്കുന്നതിനെ പറയുന്ന പേരാണ്_____.
   (a) ഉദാര വൽക്കരണം (b) ആഗോള വൽക്കരണം
   (c) സ്വകാര്യ വൽക്കരണം (d) നോട്ട് നിരോധനം

2. ഉൽപന്ന വൈദഗ്ധ്യവൽക്കരണത്തിലേക്ക് നയിക്കുന്ന സംഘടനാ ഘടന ഏത്?

3. പ്രവർത്തന മൂലധനവുമായി ബന്ധപ്പെട്ട ശരിയായ സമവാക്യം ഏത്
   (a) ഹ്രസ്വകാല ആസ്തികൾ + ദീർഘകാല ആസ്തികൾ
   (b) ഹ്രസ്വകാല ആസ്തികൾ – ഹ്രസ്വകാല ബാധ്യതകൾ
   (c) ഹ്രസ്വകാല ആസ്തികൾ – ദീർഘകാല ബാധ്യതകൾ
   (d) ഹ്രസ്വകാല ആസ്തികൾ + ഹ്രസ്വകാല ബാധ്യതകൾ

4. മാനേജ്മെന്റ് തത്വങ്ങളുടെ പ്രത്യേകതയുമായി ബന്ധപ്പെട്ട് ഒറ്റപ്പെട്ടത് ഏത്.
   (a) സാർവ്വലൗകീകം (b) പെരുമാറ്റ സംബന്ധിയായത്
   (c) വഴക്കമുള്ളത് (d) അയവില്ലാത്തത്

5. ശ്രീ ബാബു പ്രീമിയർ ലിമിറ്റഡിന്റെ ചീഫ് എക്സിക്യൂട്ടീവ് ഓഫീസർ ആണ്. അദ്ദേഹം മോനേജ്മെന്റിന്റെ ഏത് തലത്തിൽ പെടുന്നു.
   (a) ഉന്നതതലം (b) സൂപ്പർവൈസറി തലം
   (c) മധ്യതലം (d) താഴ്ന്ന തലം

6. സൂചനപ്രകാരം പൂരിപ്പിക്കുക
   ഭക്ഷണത്തിൽ മായം ചേർക്കുന്നത് തടയുന്നതിനുള്ള നിയമം : 1954
   ഉപഭോക്തൃ സംരക്ഷണ നിയമം : ?

7. ഒരു വിപണിയിലെ നിശബ്ദ വിൽപനക്കാരൻ എന്ന് വിളിക്കുന്നതാരെ ?
   (a) തരംതിരിക്കൽ (b) ട്രേഡ് മാർക്ക്
   (c) പാക്കേജിംഗ് (d) ബ്രാൻഡിംഗ്

8. PERT എന്നതിന്റെ പൂർണരൂപം എഴുതുക.

9. ഭരണപരവും പ്രവർത്തനപരവുമായ കഴിവുകൾ വർദ്ധിപ്പിക്കുന്ന സംഘടനാ ഘടന ഏത്?

**Answer any 4 questions from 10 to 14. Each carries 2 Scores.** **(4 × 2 = 8)**

10. List any two Selection Tests used for selecting an employee.

11. Find the odd one. Give reason.
    (a) Motivation (b) Leadership
    (c) Communication (d) Staffing

12. "Management is a Science." – Give any two reasons to justify this statement.

13. Identify the management principles in the following statements.
    (a) Management should promote a team spirit among employees.
    (b) There should be a place for everything in the organisation.

14. Explain how planning facilitates decision making.

**Answer any 4 questions from 15 – 19. Each carries 3 Scores.** **(4 × 3 = 12)**

15. State any three consumer responsibilities.

16. Mention any three features of a good brand name.

17. Explain the concept of financial planning.

18. List out any three non-financial incentives.

19. Name the types of plan and give an example from the following :
    (a) Statement of expected result expressed in numerical terms.
    (b) Specific statement that informs what is to be done and what is not to be done.

**Answer any 5 questions from 20 to 25. Each carries 4 Scores.** **(5 × 4 = 20)**

20. State any four differences between an entrepreneur and a manager.

21. Explain the 'Production Concept' in marketing.

22. Planning and Controlling are inter-related. – Substantiate your answer.

**10 മുതൽ 14 വരെ ചോദ്യങ്ങളിൽ ഏതെങ്കിലും 4 എണ്ണത്തിന് ഉത്തരമെഴുതുക. 2 സ്കോർ വീതം.** **(4 × 2 = 8)**

10. ഒരു ജീവനക്കാരനെ തെരഞ്ഞെടുക്കുന്നതിനായി ഉപയോഗിക്കാവുന്ന ഏതെങ്കിലും രണ്ട് ടെസ്റ്റുകളുടെ പേര് എഴുതുക.

11. കൂട്ടത്തിൽ ചേരാത്തത് കണ്ടെത്തുക കാരണം എഴുതുക.
    (a) പ്രചോദനം (b) നേതൃത്വം
    (c) ആശയ വിനിമയം (d) ഉദ്യോഗ വൽക്കരണം

12. മാനേജ്മെന്റ് ഒരു ശാസ്ത്രമാണ് ഈ പ്രസ്താവന ന്യായീകരിക്കുന്നതിന് 2 കാരണങ്ങൾ എഴുതുക.

13. താഴെപ്പറയുന്ന പ്രസ്താവനകളിൽ മാനേജ്മെന്റ് തത്വങ്ങൾ തിരിച്ചറിയുക.
    (a) മാനേജ്മെന്റ് ജീവനക്കാരിൽ സംഘ ബോധം പ്രോൽസാഹിപ്പിക്കണം
    (b) ഒരു സ്ഥാപനത്തിൽ എല്ലാത്തിനും ഒരു സ്ഥാനം ഉണ്ടായിരിക്കണം

14. തീരുമാനം ഏടുക്കുന്നതിന് ആസൂത്രണം എങ്ങനെയാണ് സഹായിക്കുന്നത്?

**15 മുതൽ 19 വരെ ചോദ്യങ്ങളിൽ ഏതെങ്കിലും 4 എണ്ണത്തിന് ഉത്തരമെഴുതുക. 3 സ്കോർ വീതം.** **(4 × 3 = 12)**

15. ഉപഭോക്താവിന്റെ ഏതെങ്കിലും മൂന്ന് ഉത്തരവാദിത്തങ്ങൾ എഴുതുക.

16. ഒരു നല്ല ബ്രാൻഡ് നാമത്തിന് ഉണ്ടാകേണ്ട ഏതെങ്കിലും മൂന്ന് സവിശേഷതകൾ എഴുതുക.

17. ധനകാര്യ ആസൂത്രണം എന്തെന്ന് വിശദമാക്കുക.

18. ഏതെങ്കിലും മൂന്ന് സാമ്പത്തികേതര പ്രോൽസാഹനങ്ങൾ എഴുതുക.

19. താഴെ പറയുന്നവ ഏതുതരം പദ്ധതിയാണെന്ന് കണ്ടെത്തി ഒരു ഉദാഹരണം എഴുതുക.
    (a) സംഖ്യാരൂപത്തിൽ അവതരിപ്പിക്കുന്ന പ്രതീക്ഷിത ഫലങ്ങൾ
    (b) എന്ത് ചെയ്യണമെന്നും എന്ത് ചെയ്യരുതെന്നും സൂചിപ്പിക്കുന്ന പ്രത്യേക പ്രസ്താവന.

**20 മുതൽ 25 വരെ ചോദ്യങ്ങളിൽ ഏതെങ്കിലും 5 എണ്ണത്തിന് ഉത്തരമെഴുതുക. 4 സ്കോർ വീതം.** **(5 × 4 = 20)**

20. സംരംഭകനും മാനേജരും തമ്മിലുള്ള ഏതെങ്കിലും നാല് വ്യത്യസങ്ങൾ എഴുതുക.

21. വിപണനത്തിലെ ഉൽപാദന ആശയം' വിശദീകരിക്കുക.

22. ആസൂത്രണവും നിയന്ത്രണവും പരസ്പരം ബന്ധപ്പെട്ടതാണ്. നിങ്ങളുടെ ഉത്തരം സാധൂകരിക്കുക.

23. "This source of recruitment develop dissatisfaction among existing staff."
    (1) Identify the source of recruitment.
    (2) Explain any four sources under this category.

24. Identify the process by which a manager synchronises the activities of different departments.
    Write any three features of it.

25. Explain any two money market instruments.

**Answer the question 26.**
**Match the following :** **(5)**

26.

| A | B |
|---|---|
| On the Job Training | External Sources |
| Transfer | Negative Process |
| Campus Recruitment | Internship Training |
| Selection | Conference |
| Off the Job Training | Internal Sources |

**Answer any 2 questions from 27 to 29. Each carries 5 Scores.** **(2 × 5 = 10)**

27. Explain the term 'Mental Revolution' in relation to Scientific Management.

28. Explain any five impacts of government policy changes in Indian Business and Industry.

29. It is a network of Personal and Social relations among employees without any conscious purpose. – Explain the concept referred here.

**Answer any 2 questions from 30-32. Each carries 8 Scores.** **(2 × 8 = 16)**

30. Explain the factors affecting working capital requirements of a company. (Any Eight points)

31. Prepare a Seminar report on the topic "Barriers to Communication".

32. A TV manufacturing company spends huge amount in advertisement to increase the number of its customers.
    Illustrate the merits and demerits of advertisement as a promotion technique.

23. ഇത് നിലവിലെ ജീവനക്കാർക്ക് അസംതൃപ്തി ഉണ്ടാക്കുന്ന റിക്രൂട്ട്മെന്റ് ഉറവിടം ആണ്.
(1) ഏത് ഉറവിടമാണെന്ന് കണ്ടെത്തുക
(2) ഈ വിഭാഗത്തിൽ പെടുന്ന ഏതെങ്കിലും നാല് ഉറവിടങ്ങൾ വിശദീകരിക്കുക.

24. വിവിധ വകപ്പുകളുടെ പ്രവർത്തനം സമന്വയിപ്പിക്കുന്ന മാനേജ്മെന്റ് പ്രവർത്തനം ഏതെന്ന് തിരിച്ചറിയുക.
അതിന്റെ ഏതെങ്കിലും മൂന്ന് പ്രത്യേകതകൾ എഴുതുക.

25. ഏതെങ്കിലും രണ്ട് പണവിപണി പ്രമാണങ്ങളെക്കുറിച്ച് വിവരിക്കുക.

**26 ാമത്തെ ചോദ്യത്തിന് ഉത്തരം എഴുതുക. 5 സ്കോർ.** **(5)**

ചേരും പടി ചേർക്കുക :

26.

| A | B |
|---|---|
| ജോലിസ്ഥലത്തെ പരിശീലനം | ബാഹ്യ ഉറവിടം |
| സ്ഥലം മാറ്റം | വിപരീത പ്രവത്തനം |
| കാമ്പസ് റിക്രൂട്ട്മെന്റ് | ഇന്റേൺഷിപ്പ് പരിശീലനം |
| തെരഞ്ഞെടുപ്പ് | സമ്മേളനം |
| ജോലി സ്ഥലത്തിന് പുറത്തുള്ള പരിശീലനം | ആന്തരിക ഉറവിടങ്ങൾ |

**27 മുതൽ 29 വരെ ചോദ്യങ്ങളിൽ ഏതെങ്കിലും 2 എണ്ണത്തിന് ഉത്തരമെഴുതുക. 5 സ്കോർ വീതം.** **(2 × 5 = 10)**

27. ശാസ്ത്രീയ മാനേജ്മെന്റുമായി ബന്ധപ്പെട്ട "മാനസിക വിപ്ലവം" എന്ന പദം വിശദമാക്കുക.

28. സർക്കാർ നയത്തിലെ മാറ്റങ്ങൾ ഇന്ത്യൻ ബിസിനസിലും വ്യവസായത്തിലും ഉണ്ടാക്കിയ പ്രത്യാഘാതങ്ങൾ വിശദീകരിക്കുക. (ഏതെങ്കിലും അഞ്ചെണ്ണം)

29. ഇത് ജീവനക്കാർക്കിടയിലെ സ്വകാര്യ-സാമൂഹിക ബന്ധങ്ങളുടെ അടിസ്ഥാനലക്ഷ്യത്തിൽ ഉണ്ടാകുന്ന പ്രത്യേക ലക്ഷ്യത്തിന് വേണ്ടി അല്ലാത്ത ശൃംഖലയാണ്. ഈ ആശയം വിശദീകരിക്കുക ?

**30 മുതൽ 32 വരെ ചോദ്യങ്ങളിൽ ഏതെങ്കിലും 2 എണ്ണത്തിന് ഉത്തരമെഴുതുക. 8 സ്കോർ വീതം.** **(2 × 8 = 16)**

30. ഒരു കമ്പനിയുടെ പ്രവർത്തന മൂലധനത്തെ ബാധിക്കുന്ന ഘടകങ്ങൾ വിവരിക്കുക. (എതെങ്കിലും എട്ടെണ്ണം)

31. ആശയ വിനിമയ തടസ്സങ്ങൾ എന്നതിനെ ആസ്പദമാക്കി ഒരു സെമിനാർ റിപ്പോർട്ട് തയ്യാറാക്കുക.

32. ടിവി ഉൽപാദിപ്പിക്കുന്ന ഒരു കമ്പനി ഉപഭോക്താക്കളുടെ എണ്ണം വർദ്ധിപ്പിക്കുന്നതിന് വേണ്ടി ഒരു വലിയ തുക പരസ്യത്തിന് ചിലവഴിക്കുന്നു.
വിൽപന വർദ്ധനവ് തന്ത്രം എന്ന നിലയിൽ പരസ്യത്തിന്റെ നേട്ടങ്ങളും കോട്ടങ്ങളും വിശദീകരിക്കുക.